



La symétrie

Ce dessin a un axe de symétrie.

Voici l'axe de symétrie.



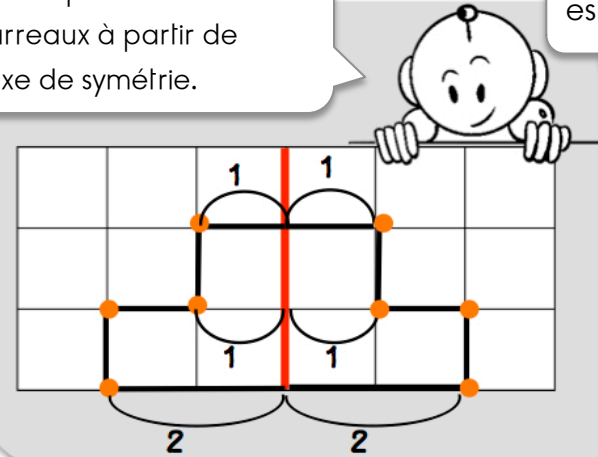
- Ces figures ont -elles un axe de symétrie ?
- Si oui, trouve leur axe de symétrie.



La symétrie

Je compte le nombre de carreaux à partir de l'axe de symétrie.

Cet axe de symétrie est vertical !



L'axe peut être horizontal !

Complète à ton tour cette figure par symétrie

