C.2 *Autonomie – Tableau des nombres*

Numération
Fiche n°1

0	1	2		4	5	6	7	8	9
10	11	12	13		15	16	17	18	19
20	21	22	23	24	25	26		28	29
30	31		33	34	35	36	37	38	39
40	41	42	43	44	45	46	47	48	
50		52	53	54	55	56	57	58	59
60	61	62	63	64	65	66	67		69
70	71	72	73	74		76	77	78	79
	81	82	83	84	85	86	87	88	89
90	91	92	93	94	95		97	98	99

→ Ecris la place du nombre qu'a pris chacun de ces monstres.

Téléchargé gratuitement sur http://orpheecole.com

C.2 *Autonomie – Tableau des nombres*

Numération
Fiche n°2

0	1	2		4	5				9
	11		13		15	16			
	21		23			26		28	29
						36	37		
	41	42		44					
50			53	54			57		59
60	61	62				66	67		
			73	74				78	
	81	82		84			87	88	
90	91				95		97	98	99

→ Ecris la place du nombre qu'a pris chacun de ces monstres.

Téléchargé gratuitement sur http://orpheecole.com

C.2 Autonomie – Tableau des nombres

Numération
Fiche n°3

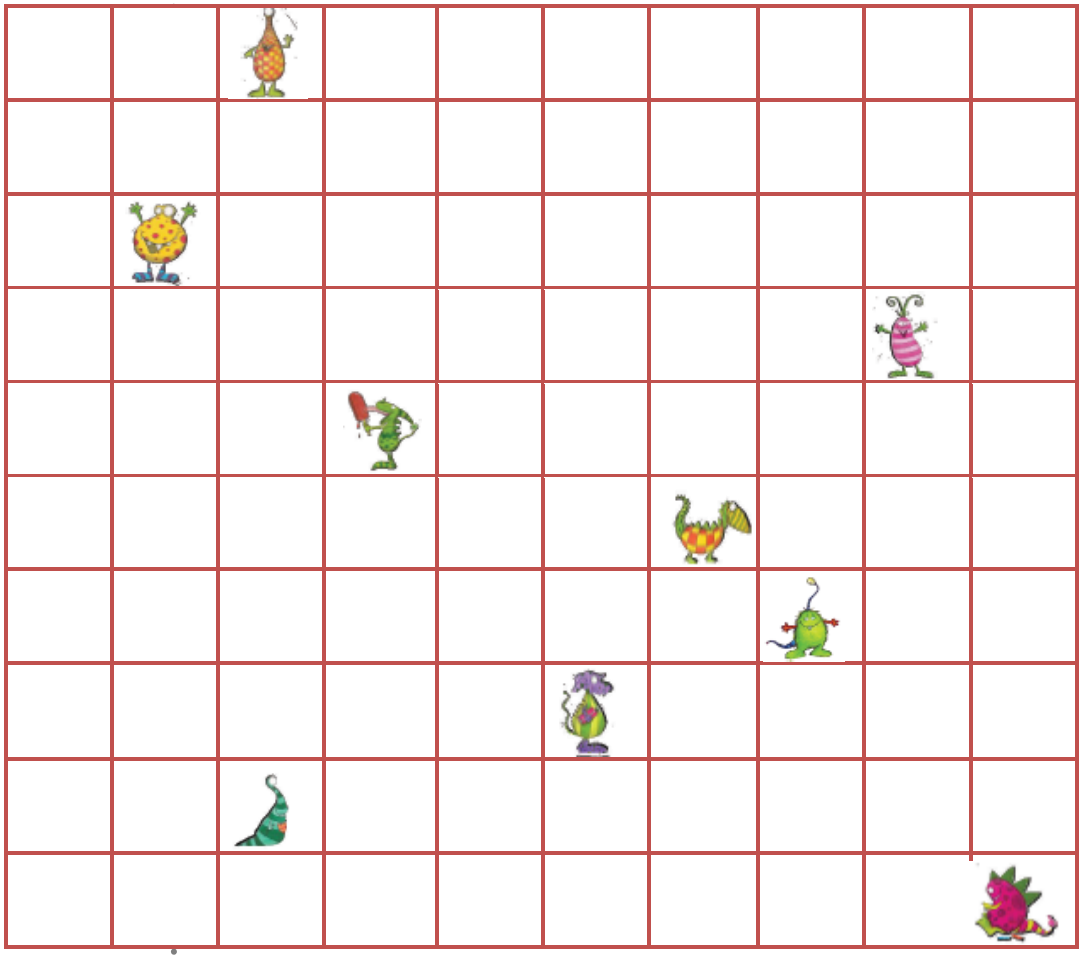

→ Ecris la place du nombre qu'a pris chacun de ces monstres.

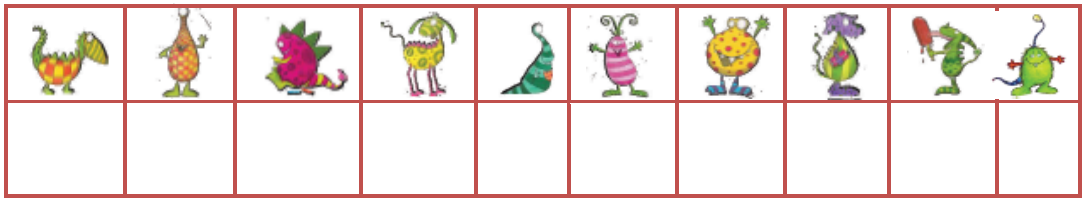

Téléchargé gratuitement sur http://orpheecole.com

C.2 Autonomie – Tableau des nombres

Numération
Fiche n°4

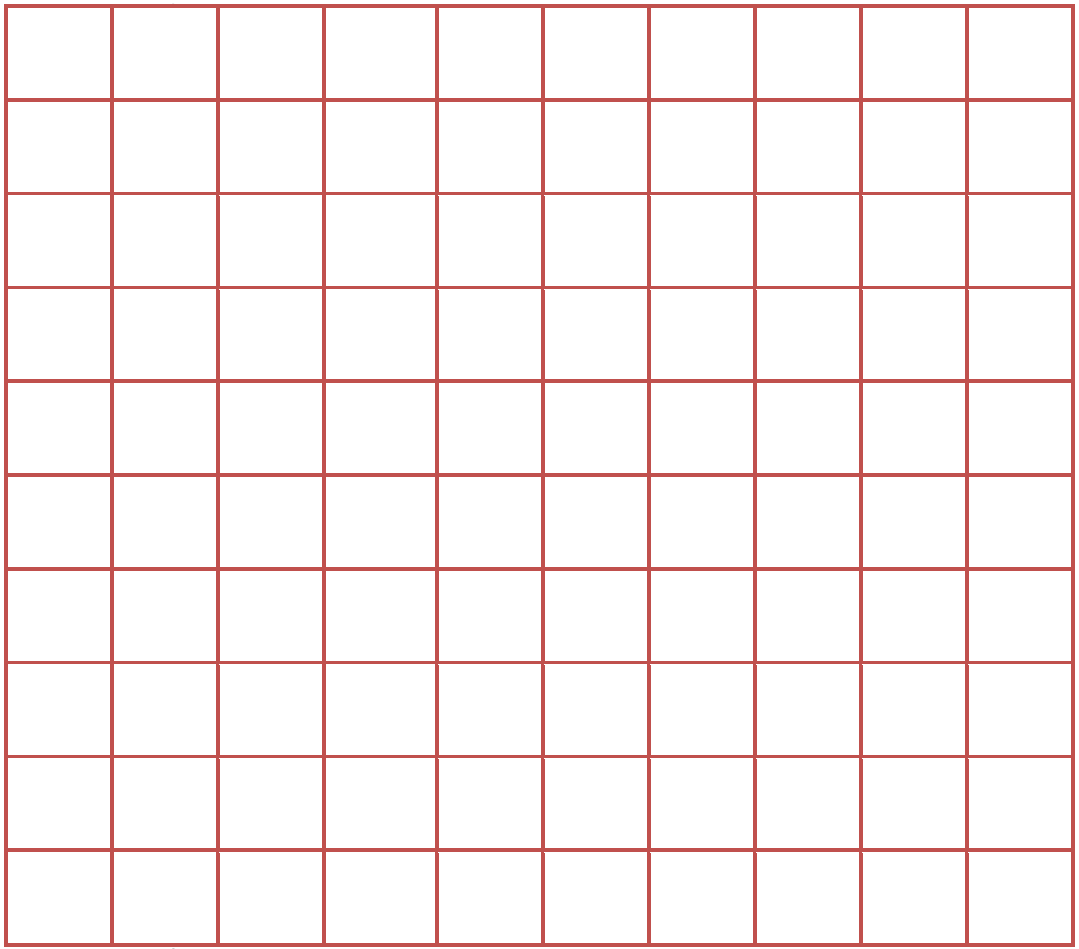

→ Découpe les monstres et place-les dans la bonne case.

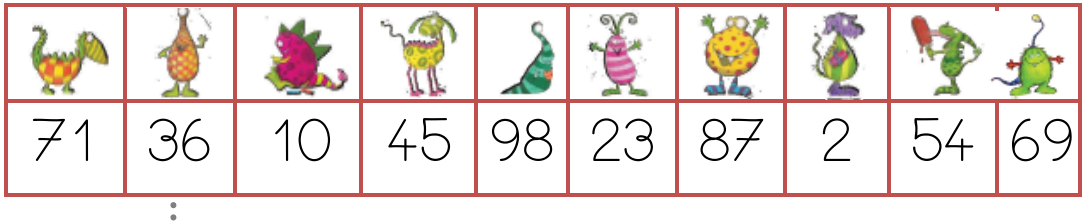

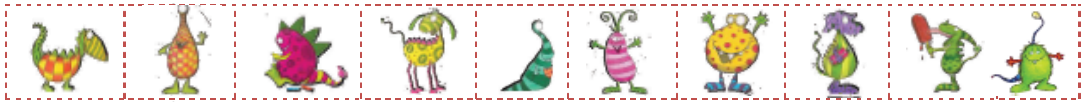