Mathématiques MS

Prénom :

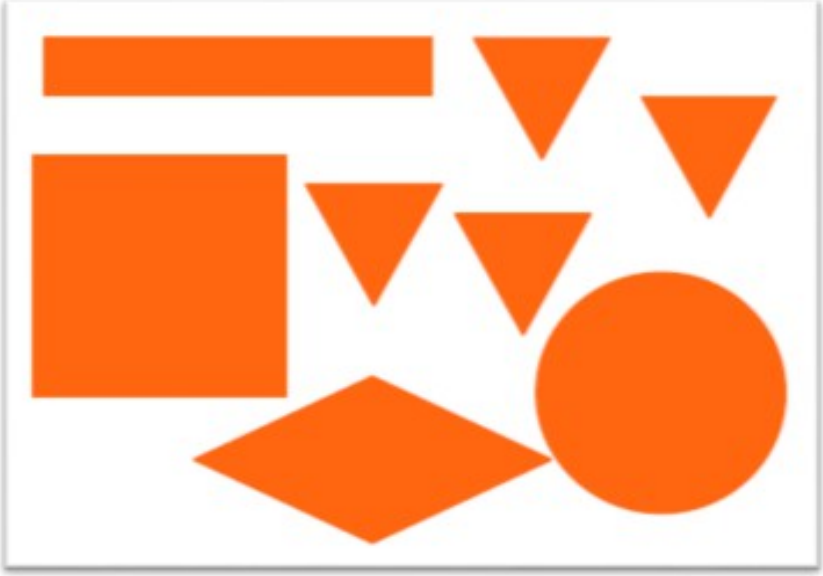

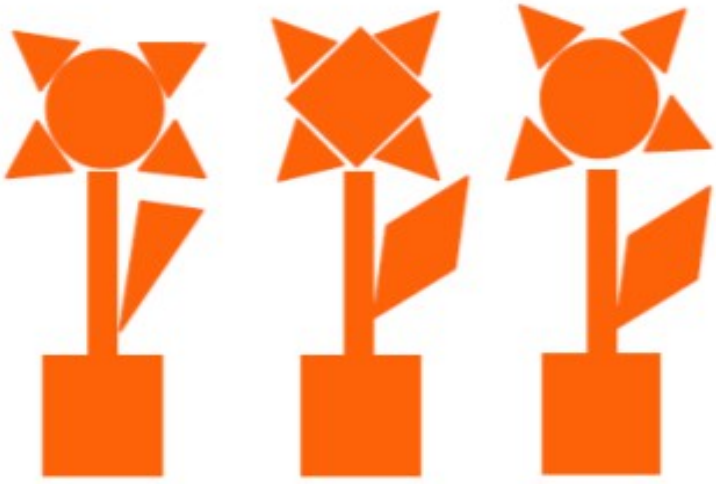

- Retrouve le dessin que le jardinier a fabriqué à partir de ces formes :

A B C

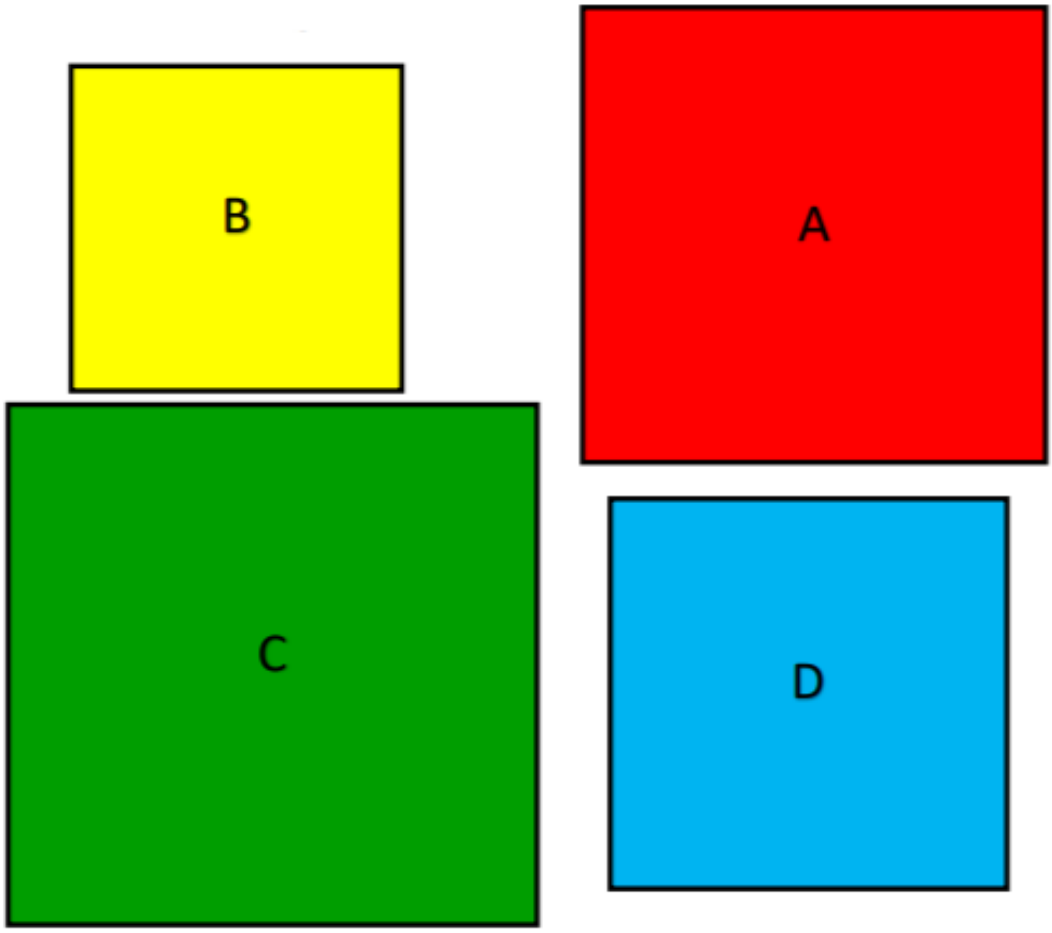

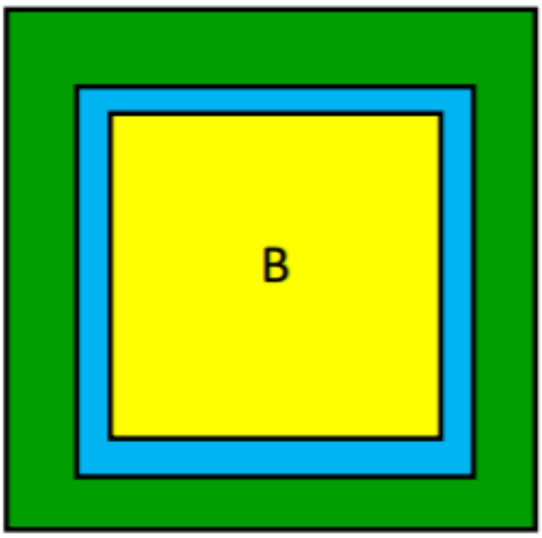

– En empilant ces 4 carrés, Julie obtient cet empilement. Dans quel ordre a t-elle empilé ses carrés ?

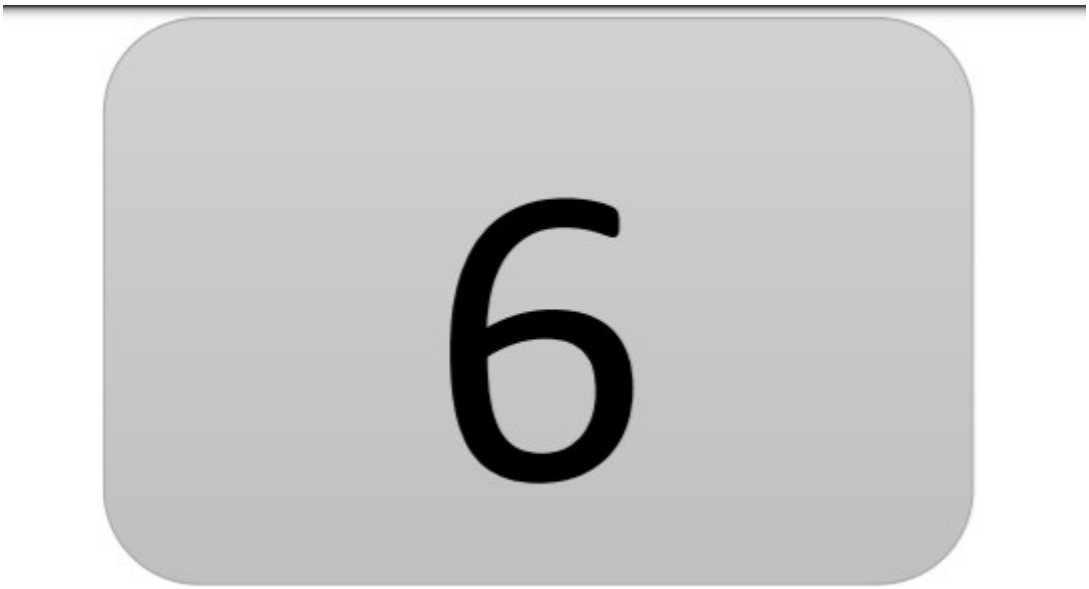

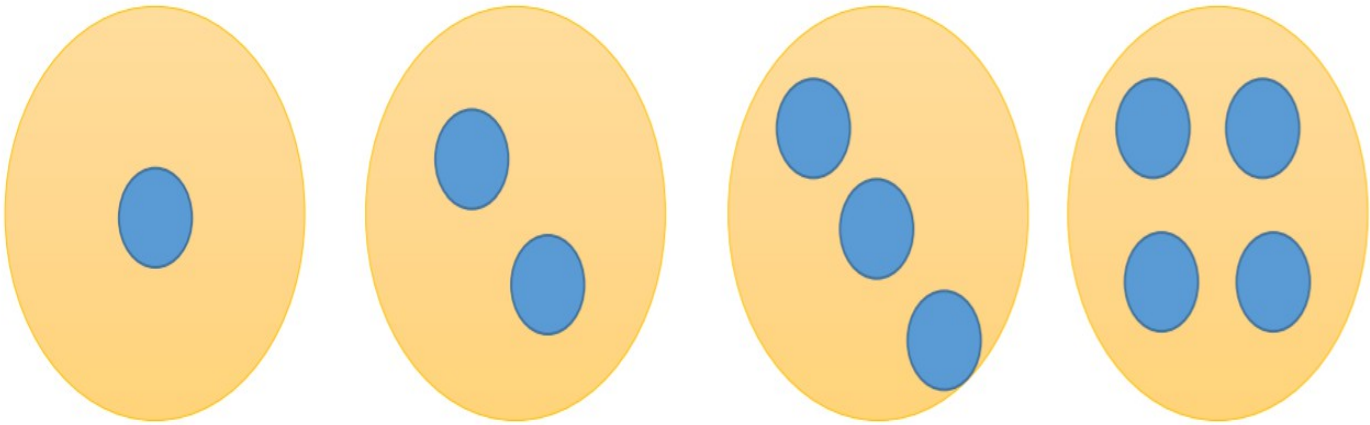

– Le but est de trouver comment peut-on faire 6 avec les 3 constellations du dé ci-dessous :

– Toutes les assiettes doivent avoir les mêmes fruits. Combien y aura t-il de bananes, de pommes et de raisins dans chacune d'entre elles ? N'hésitez pas à vous aider des fruits en papier à découper juste en dessous !

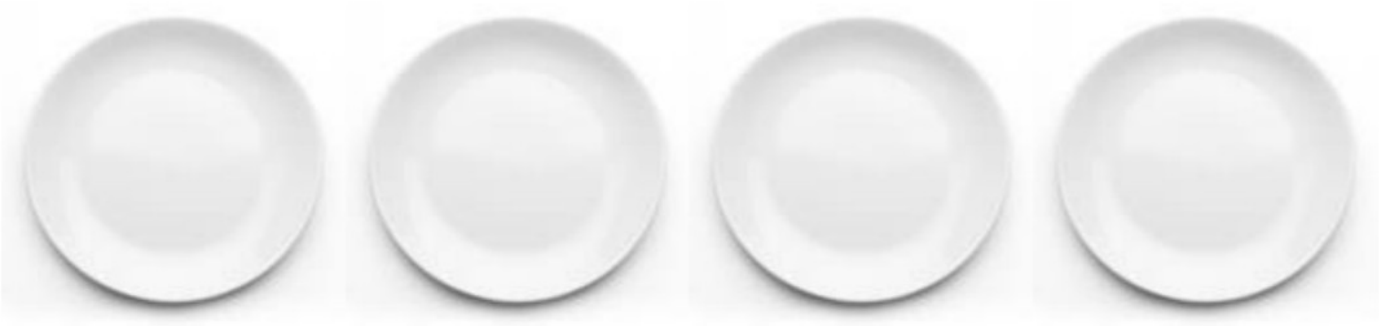

16 12 8

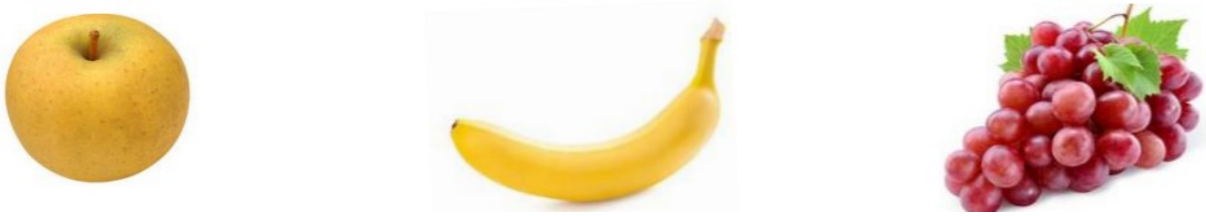

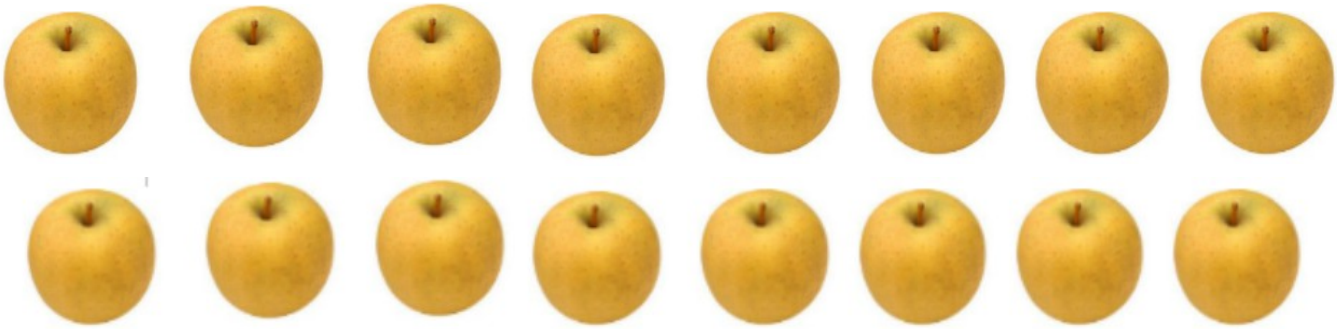

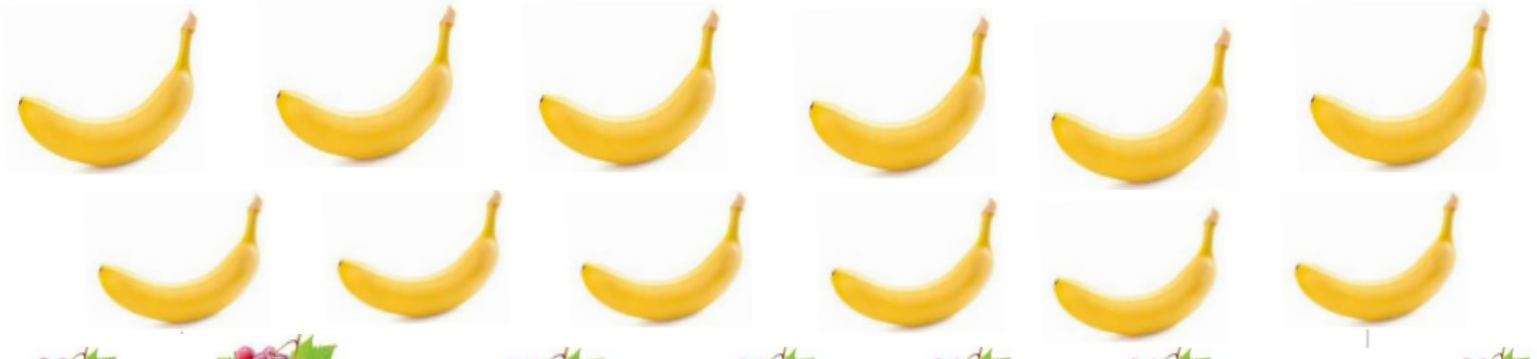

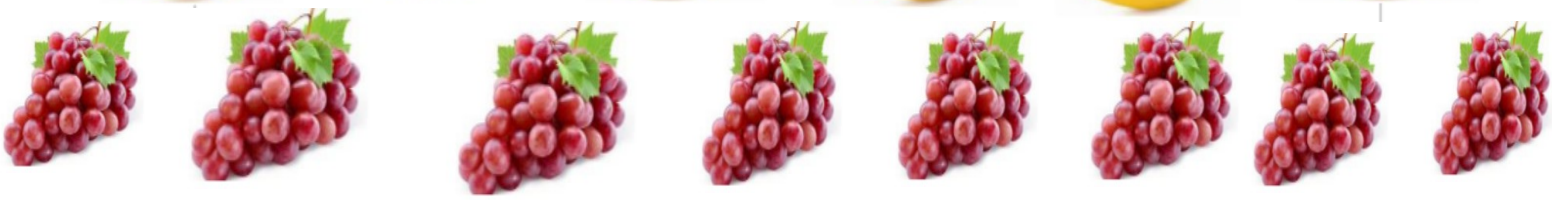