Mathématiques GS

Prénom :

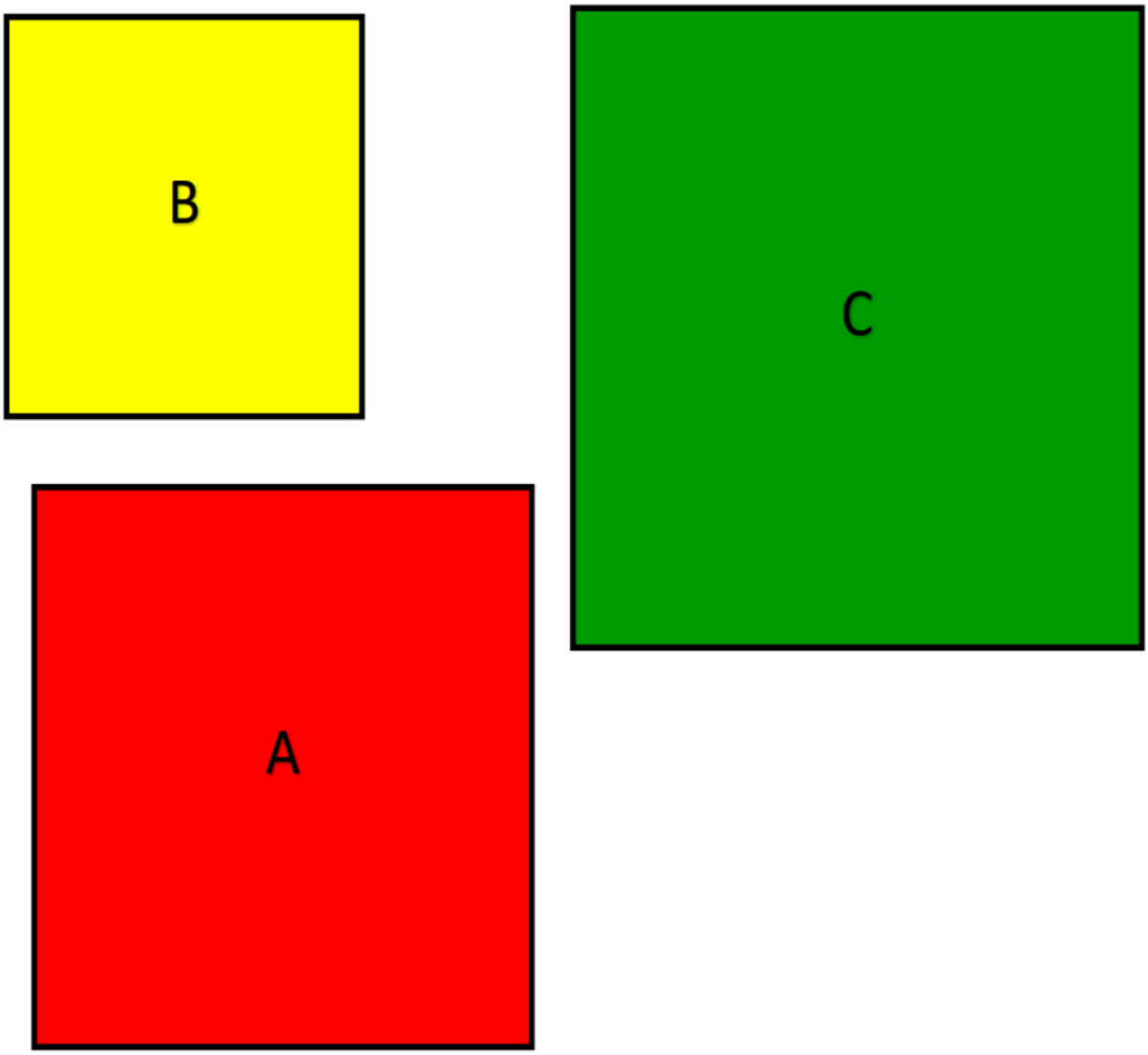

- Voici 3 carrés. Vous devez trouver toutes les façons d'empiler les carrés.

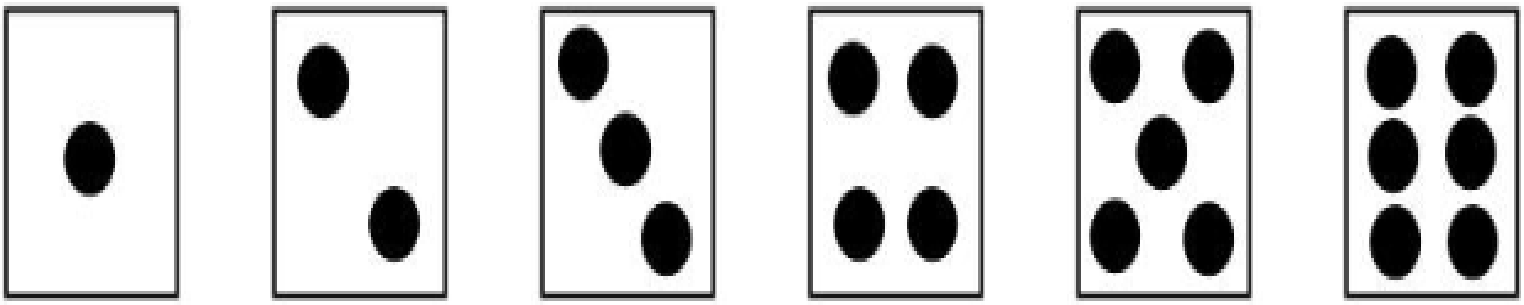

– Vous devez trouver les différentes façons de faire le nombre 9, avec ce dés.

9

– Partage les fruits dans les assiettes ! Toutes les assiettes doivent avoir le même nombre de fruits (n'hésite pas à t'aider du matériel).

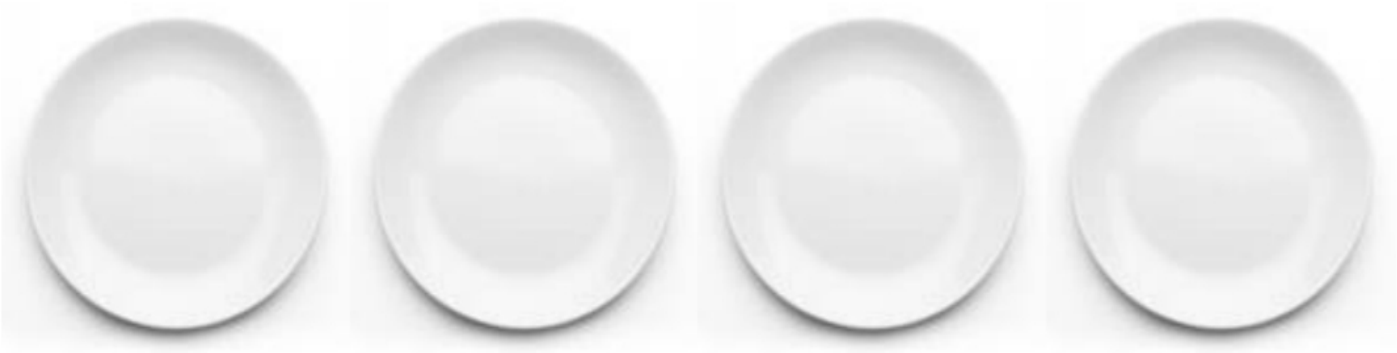

16 13 9

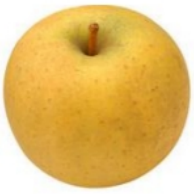

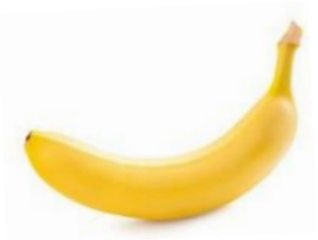

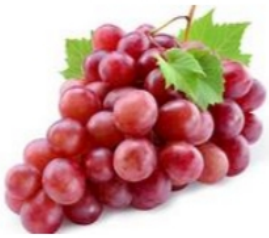

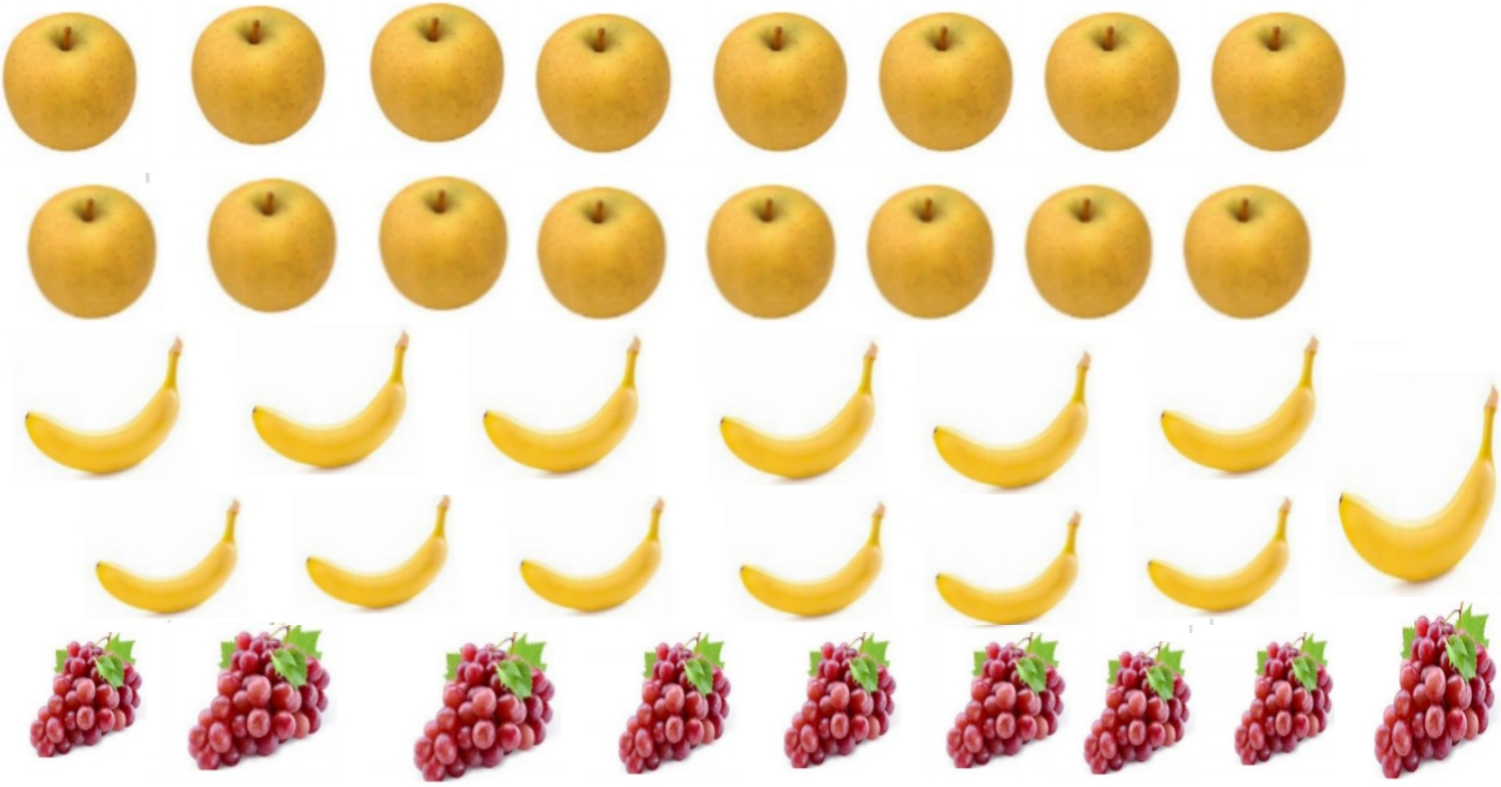

– Pour chaque image, combien de paille manque t-il pour en avoir 10 ?

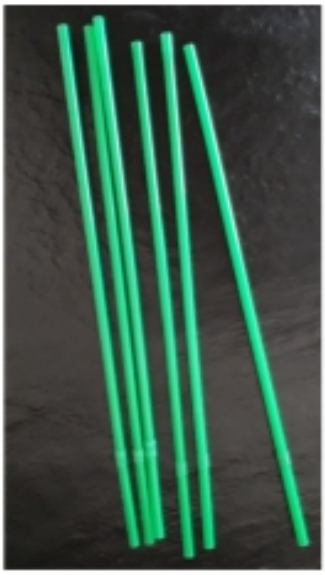

Réponse :

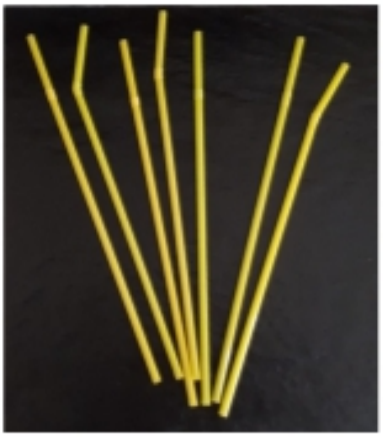

Réponse :

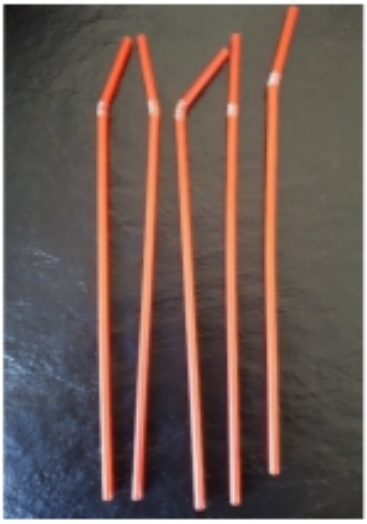

Réponse :