Maths Période 4
Dénombrer jusqu'à 10

1

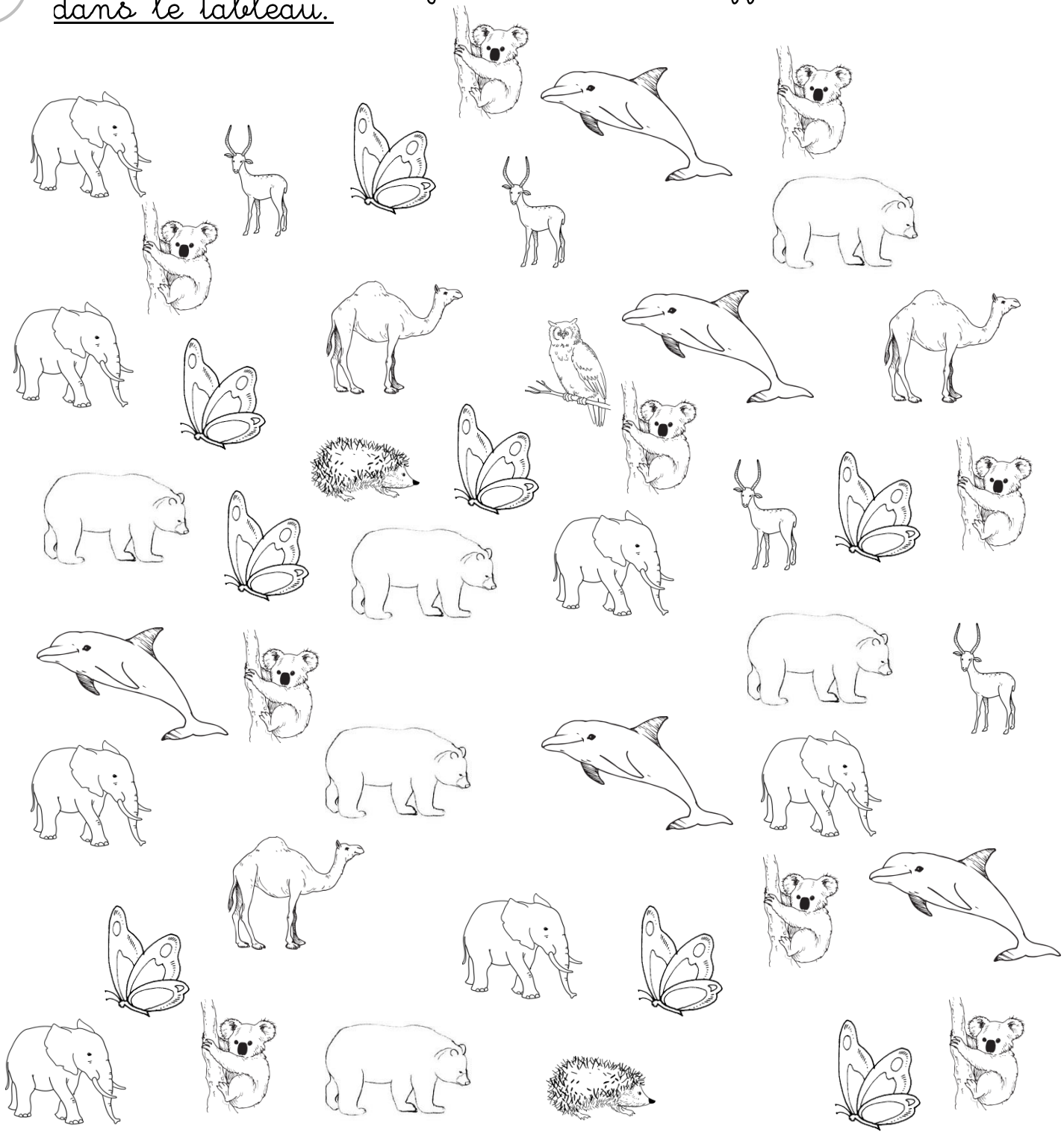

Dénombre tous les objets et note le chiffre dans le tableau.

http://maitresseautableau.eklablog.com/

Maths Période 4
L'écriture chiffrée jusqu'à 10

1

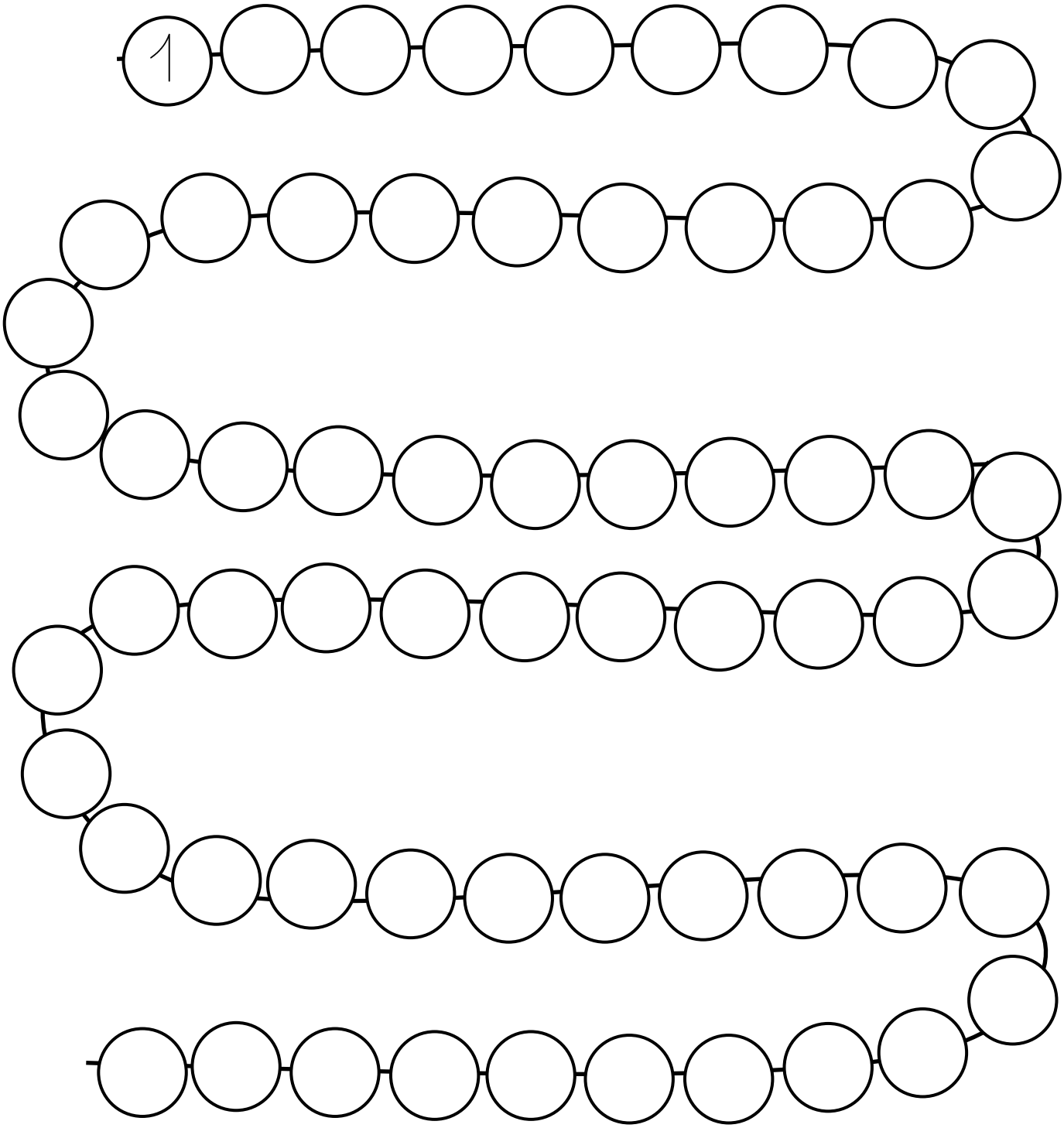

Ecris les nombres que tu connais.

http://maitresseautableau.eklablog.com/

Maths Période 4
Décomposition du 7

1

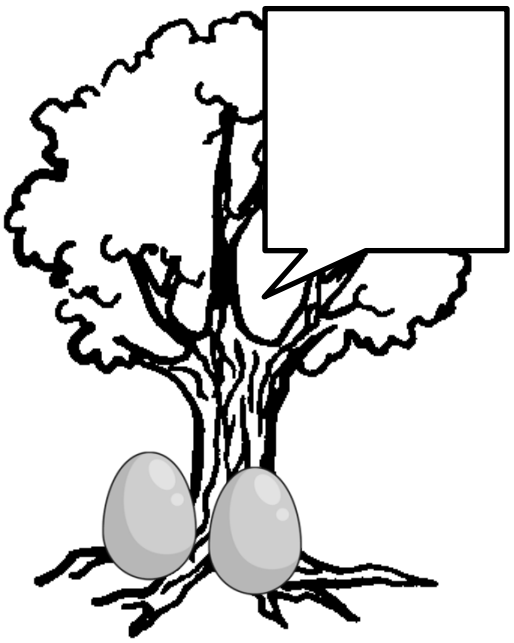

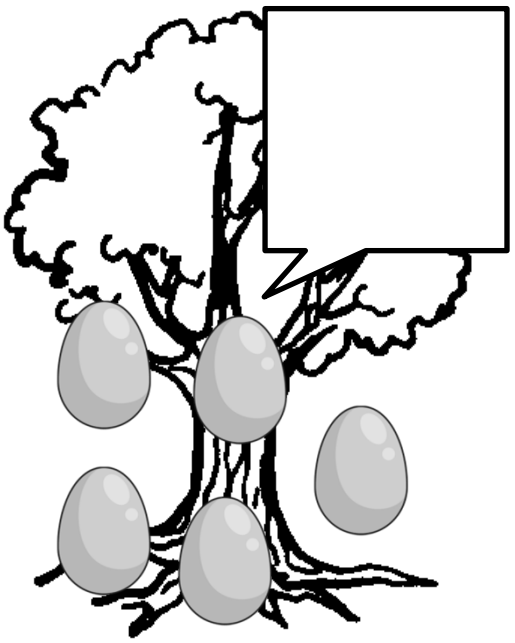

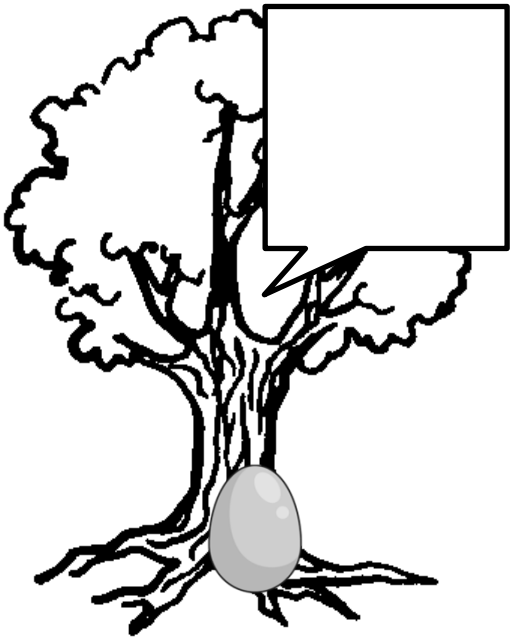

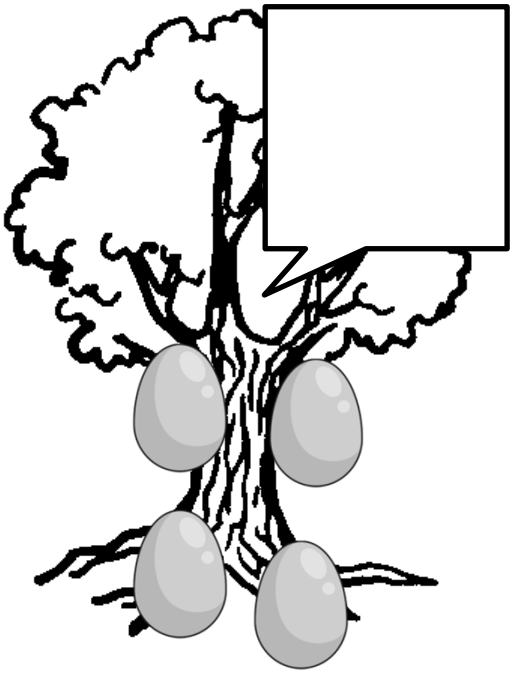

En tout il y a 7 œufs, écris le nombre d'œufs caché derrière l'arbre

http://maitresseautableau.eklablog.com/