Les Solides 3

Travail 1 : au stylo bille, écris la correction du nom de chaque solide dans le bandeau gris.

	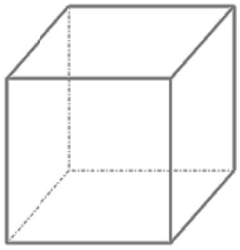 **Cube** 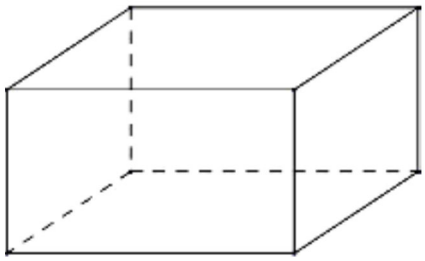 **Pavé droit** 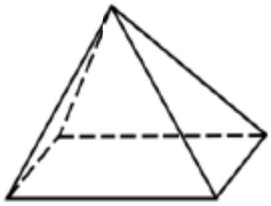 **Pyramide**
	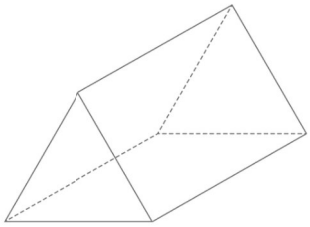 **Prisme** 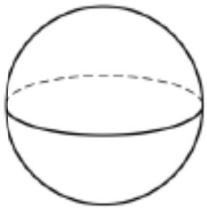 **Boule**

	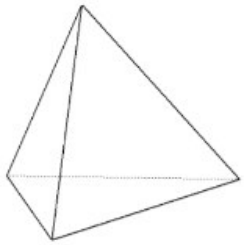 **Tétraèdre**
	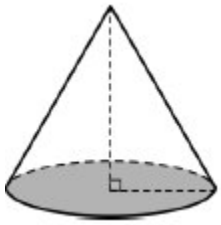 **Cône**
	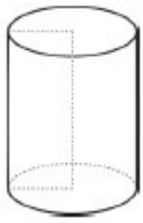 **Cylindre**

Voici les deux groupes qu'il fallait trouver (tes groupes ne sont pas forcément faux mais les groupes ci-dessous sont ceux de notre leçon) :

Polyèdres : solides dont toutes les faces sont des polygones 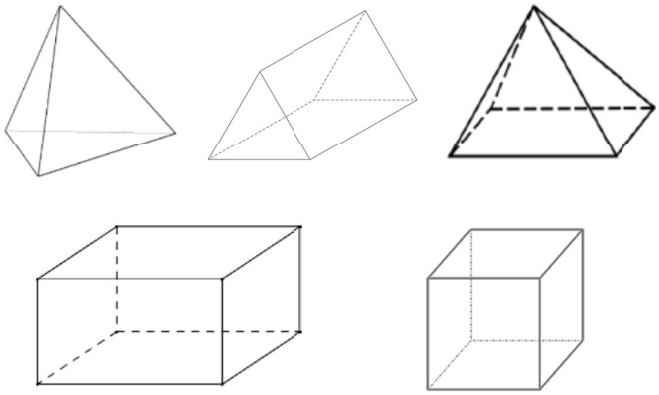	**Non polyèdres** : solides dont les faces sont arrondies ou courbes. Ils peuvent rouler. 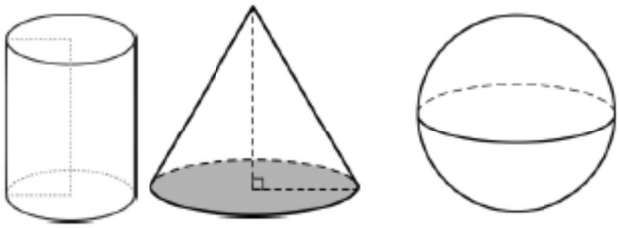

Travail 2 : plie en deux tes bandeaux de solide en suivant la ligne du milieu.

Quand tu as terminé ce travail, tu peux passer à la fiche Solides 4.