Les Solides 2

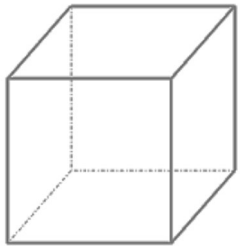

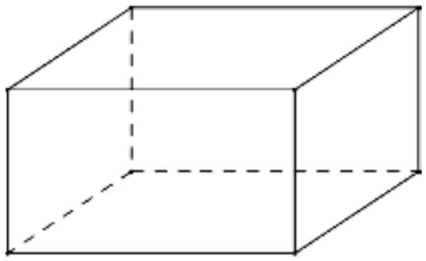

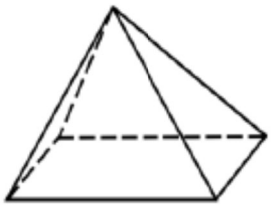

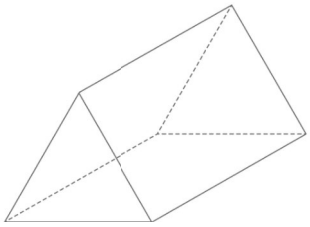

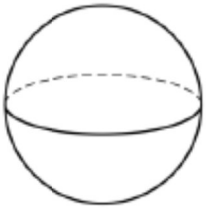

Travail 1 : au crayon de papier, écris le nom de chaque solide dans le bandeau gris : pavé droit, pyramide, tétraèdre, boule, cône, cylindre, prisme droit, cube.

	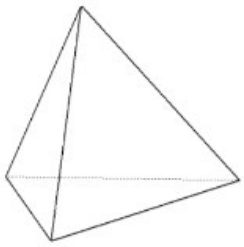
	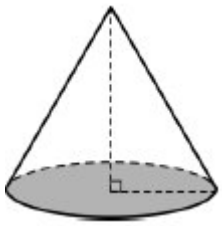
	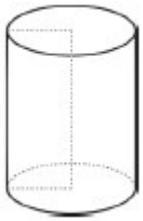

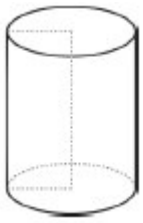

Travail 2 : découpe chaque bande de solide comme sur le modèle ci-dessous

Essaie de faire deux groupes sur ton bureau (sans coller). Tu peux faire plusieurs essais. A chaque fois, écris sur ton cahier de math la règle qui te permet de faire les deux groupes.

Quand tu as terminé ce travail, tu peux passer à la fiche Solides 3.