géométrie

Retrouver des angles droits

*Pour les exercices suivants, tu dois utiliser un **gabarit d'angle droit** ou une **équerre**.*

Tu peux utiliser celui de ta leçon (dans le dico-maths) ou en découper un du bas de la fiche.

Exercice 1

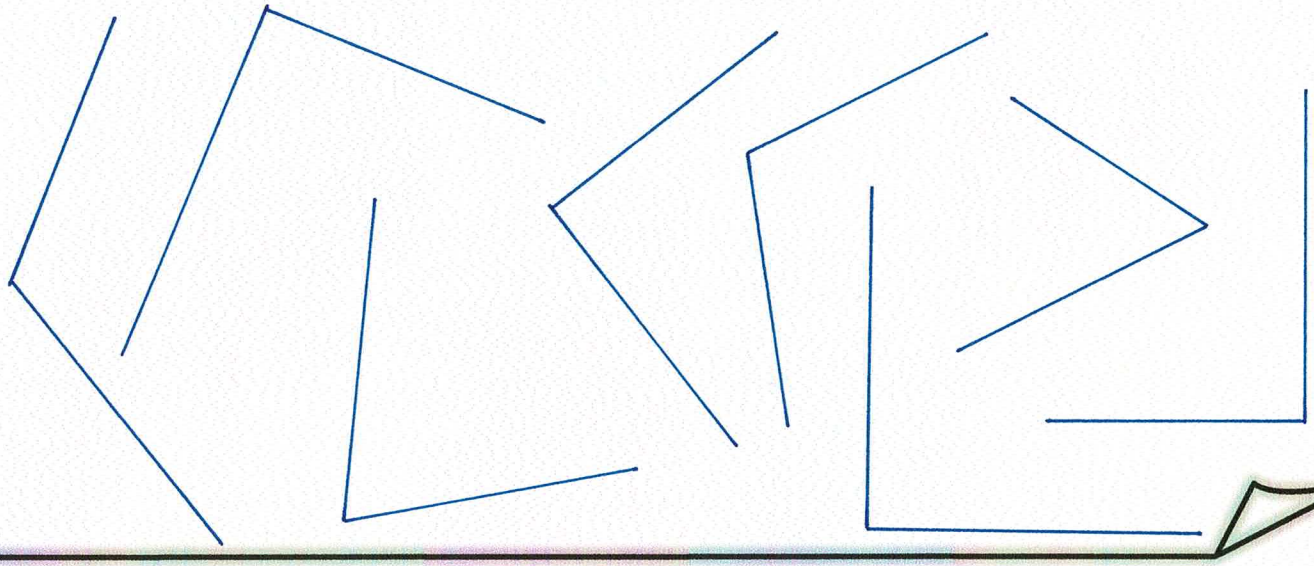

Utilise le gabarit d'angle droit, recherche les angles droits et marque-les d'un carré rouge.

Exercice 2

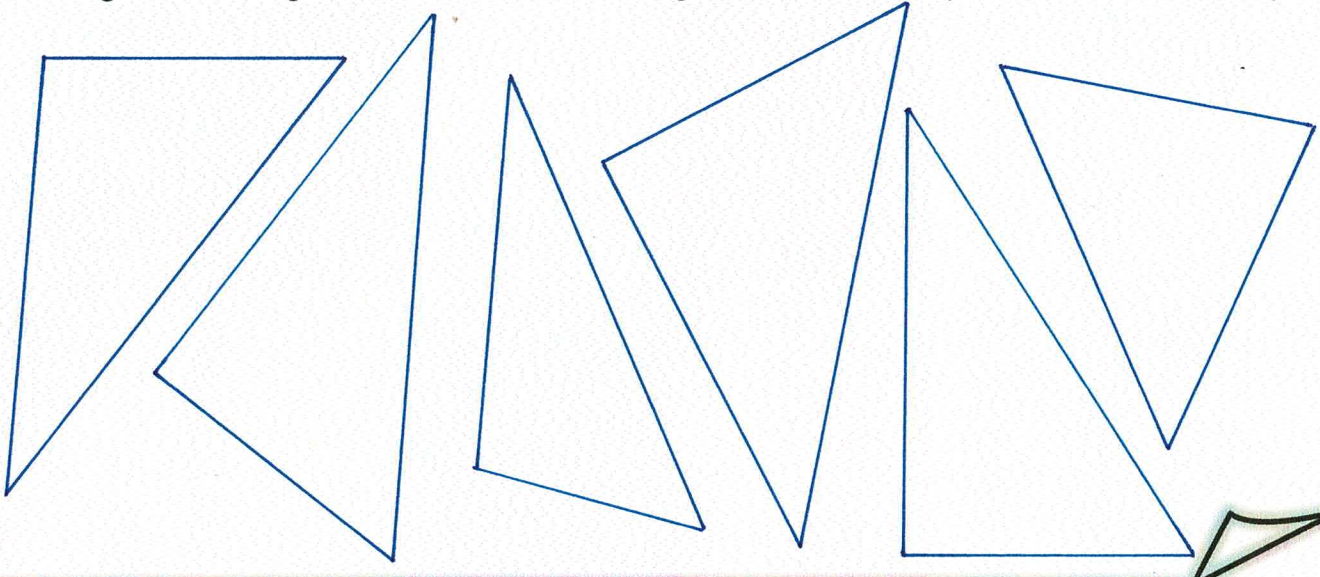

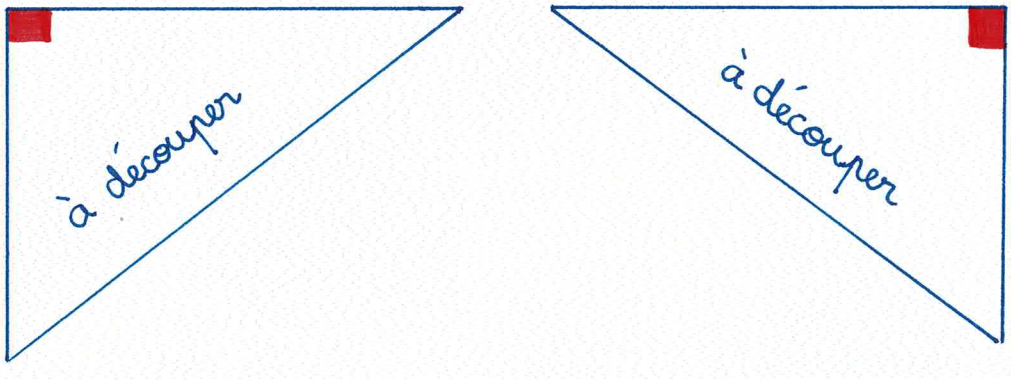

Utilise le gabarit d'angle droit, recherche les angles droits et marque-les d'un carré rouge.

Exercice 3

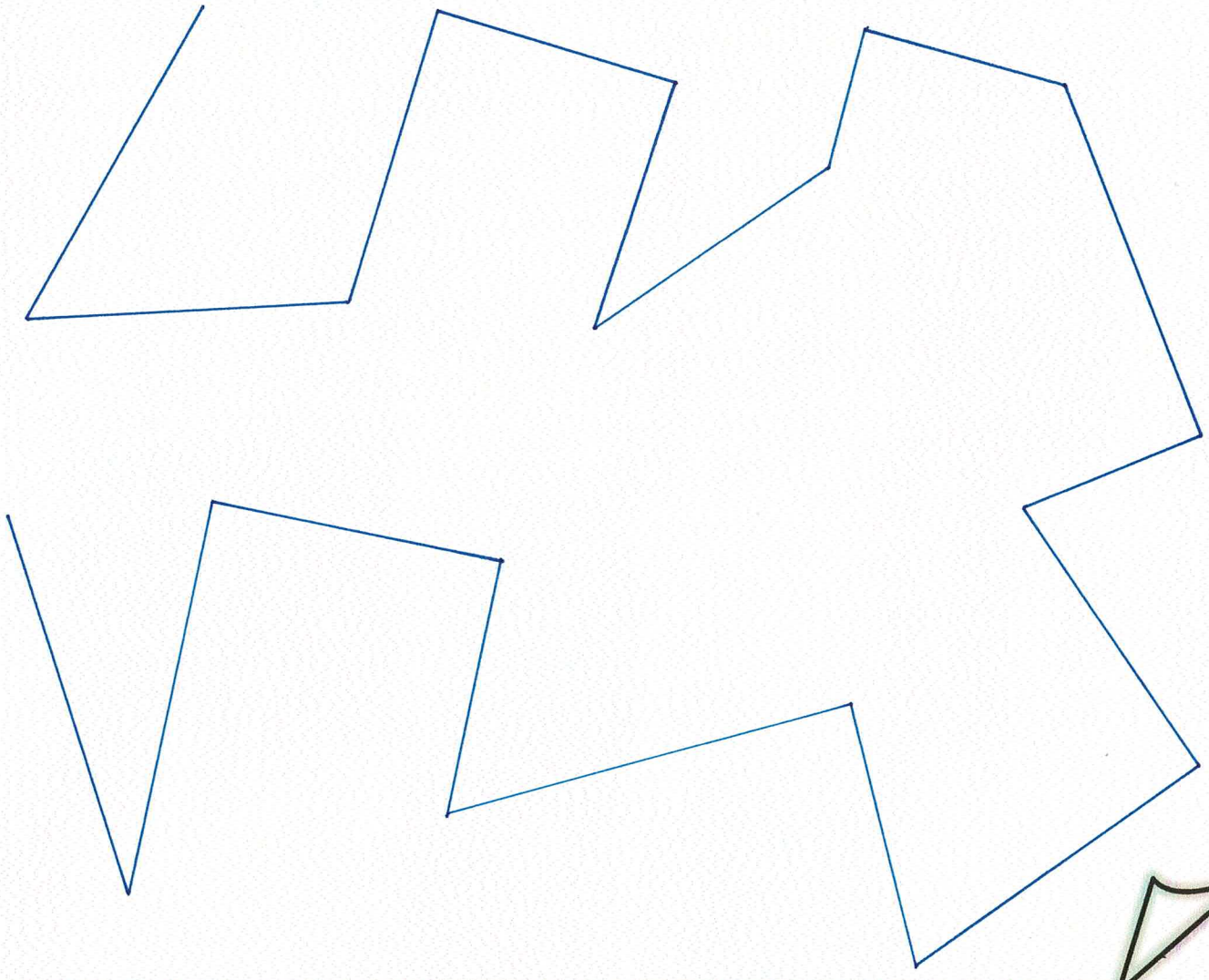

Utilise le gabarit d'angle droit, recherche les angles droits et marque-les d'un carré rouge.