Lignes graduées – Mardi 16 juin

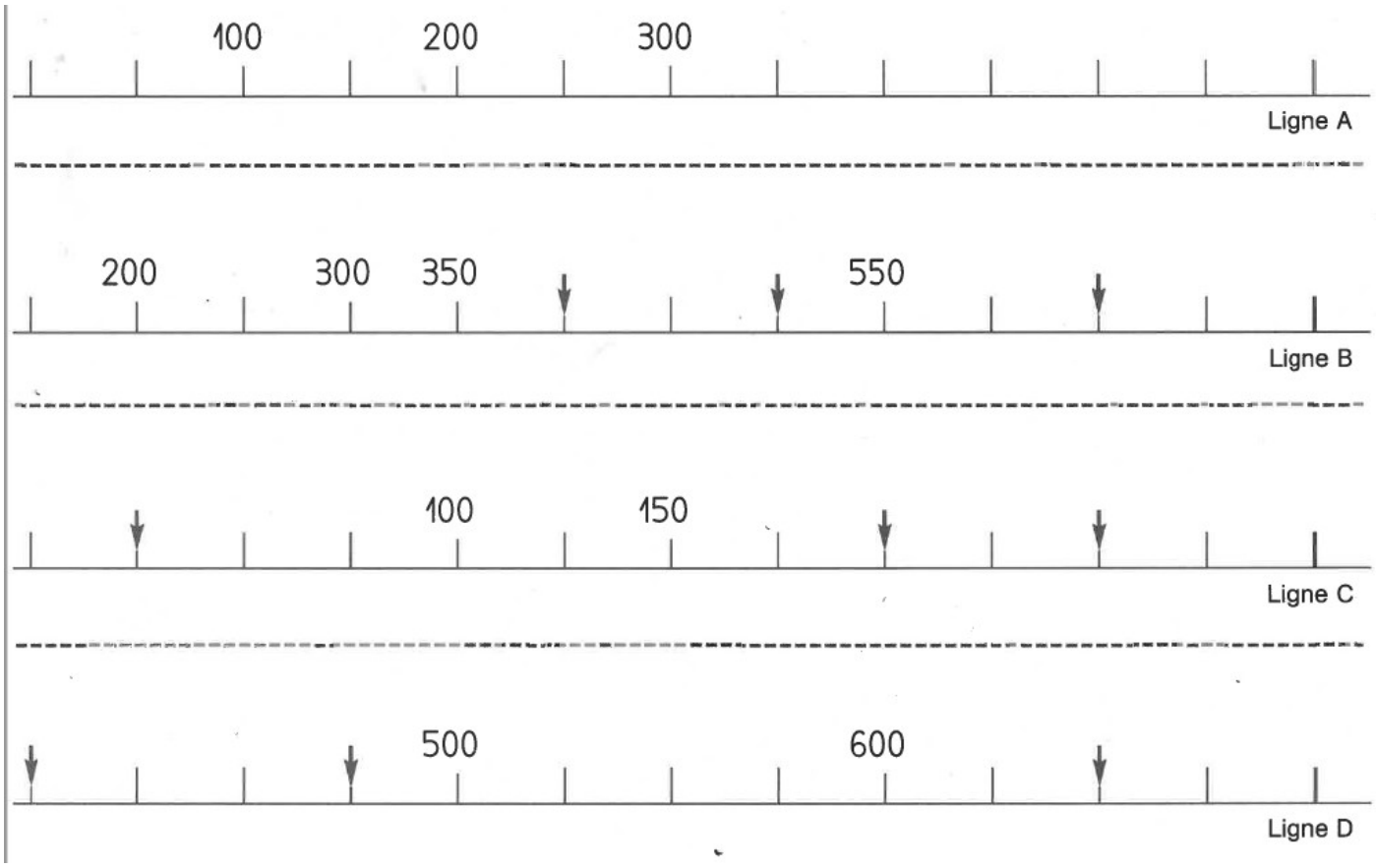

Etape 1 : recherche

→ Observe les lignes graduées puis suis les consignes.

Ligne A :
1 – Place 400.
2 – Quel est le nombre situé le plus à droite : 350, 450, 500 ou 600 ? …….
3 – Place 150, 0, 450.
4 – Ecris tous les nombres qui correspondent aux traits de la graduation.
Ligne B :
5 – Ecris les nombres marqués par une flèche.
6 – Place le nombre 700.
7 - Ecris tous les nombres qui correspondent aux traits de la graduation.
Ligne C
8 – Place 50 et 300.
9 - Ecris les nombres marqués par une flèche.
10 – Place 450 et 575.
11 - Ecris les nombres marqués par une flèche.

……

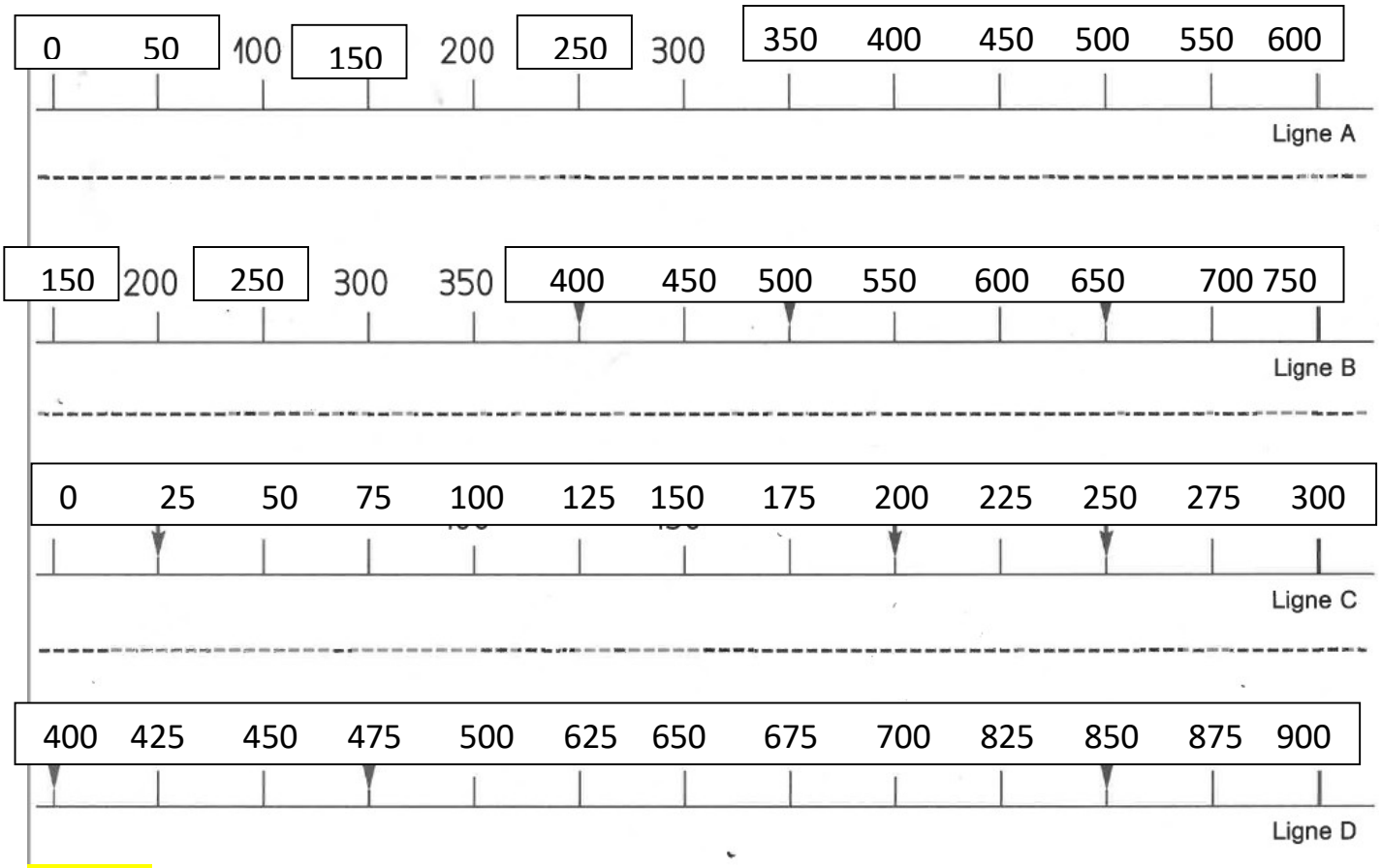

Corrige ta recherche.

Etape 2 : effectue les exercices 3 et 4 à la page 103 du fichier.

.....

Corrige les exercices.

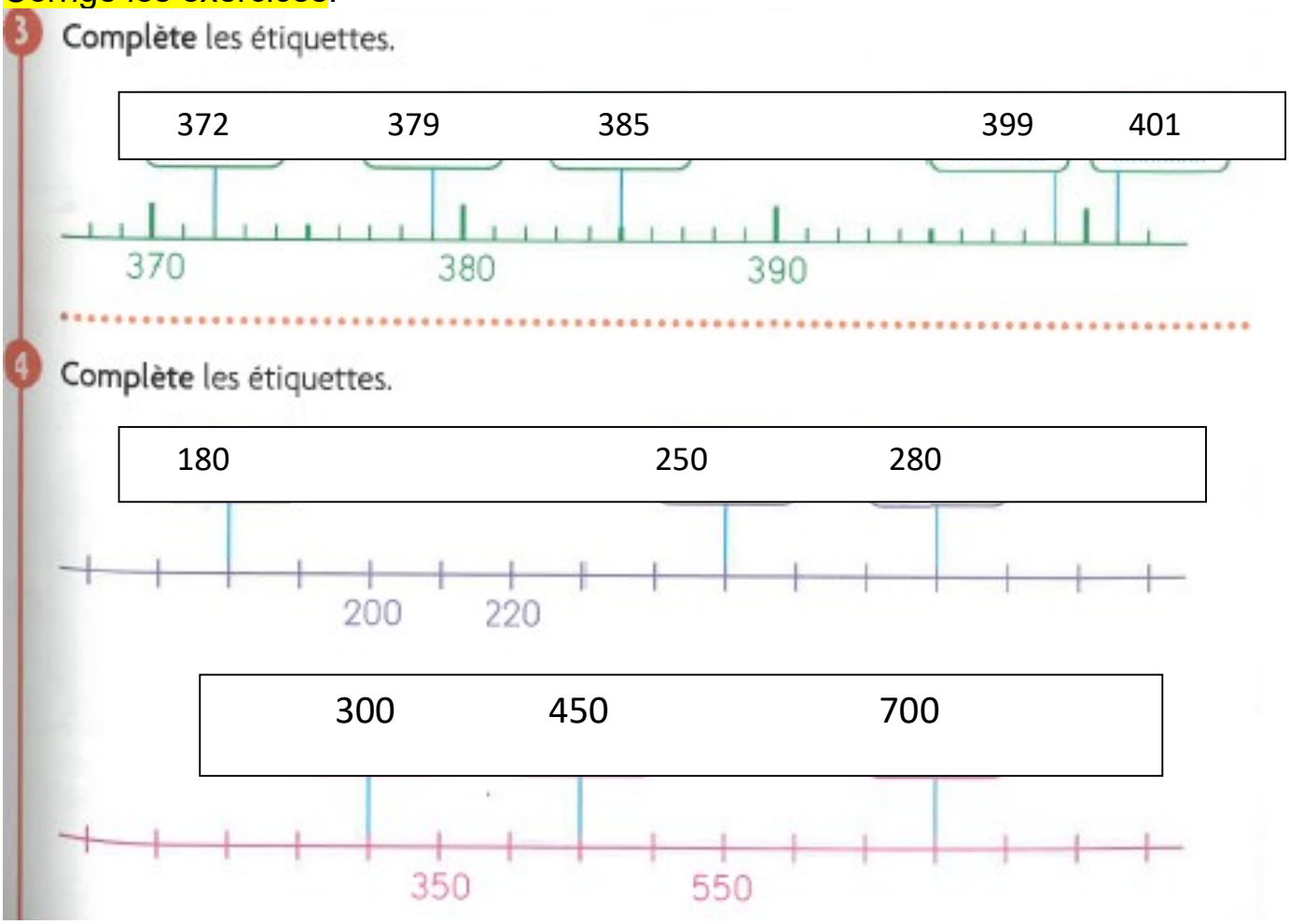

3 Complète les étiquettes.

372 379 385 399 401

370 380 390

4 Complète les étiquettes.

180 250 280

200 220

300 450 700

350 550