Prénom : _____ Date : _____

3..2...1...	LES NOMBRES	Les dizaines	

Dessine les sacs de dix cubes et les cubes nécessaires pour avoir le nombre indiqué dans le tableau.

	dizaines	unités
	1	2
	2	4
	1	5
	2	7
	1	0