Tracer un carré et un rectangle

Date :

1

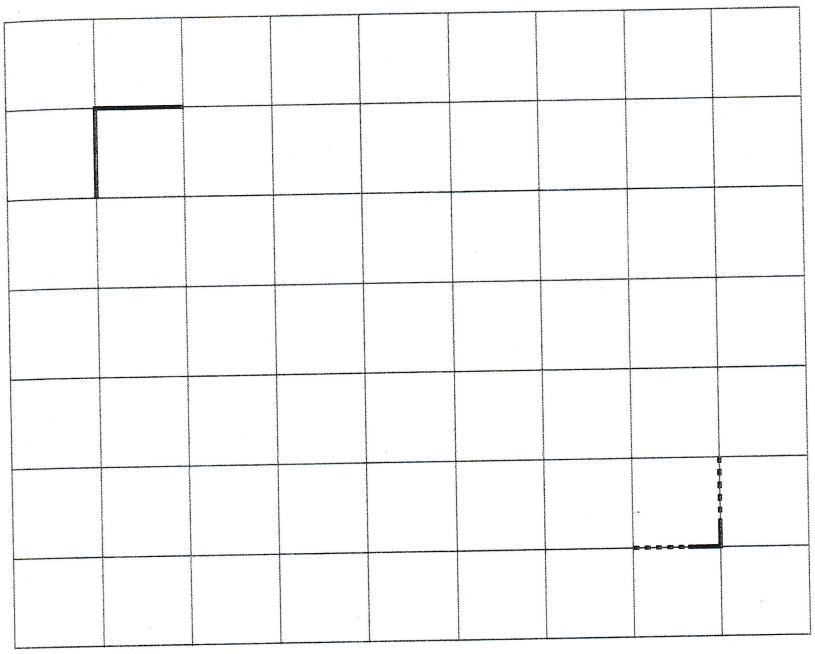

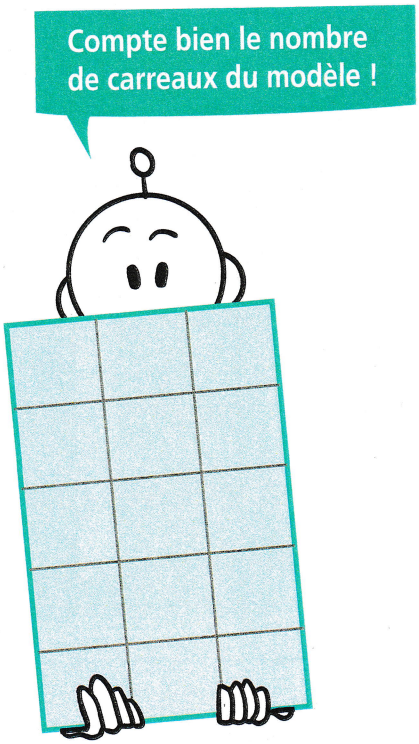

Tirobot a commencé à tracer 2 rectangles.
Continue les tracés pour les terminer comme le modèle que tient Tirobot.

2

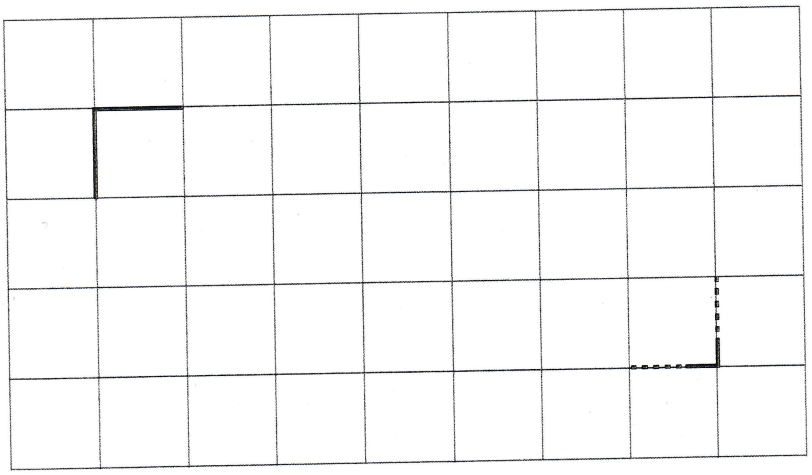

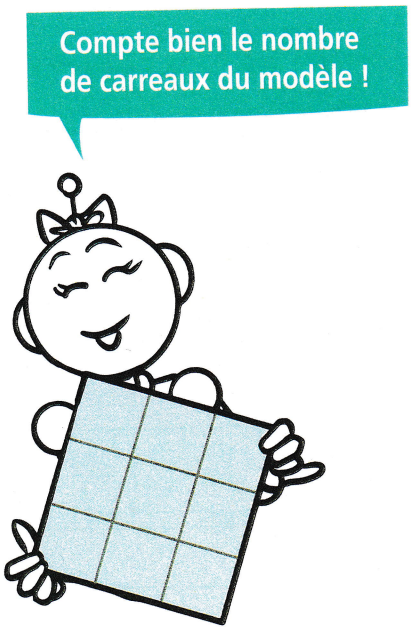

Robotine a commencé à tracer 2 carrés.
Continue les tracés pour les terminer comme le modèle.

3

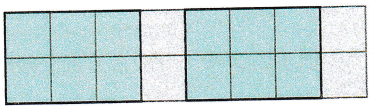

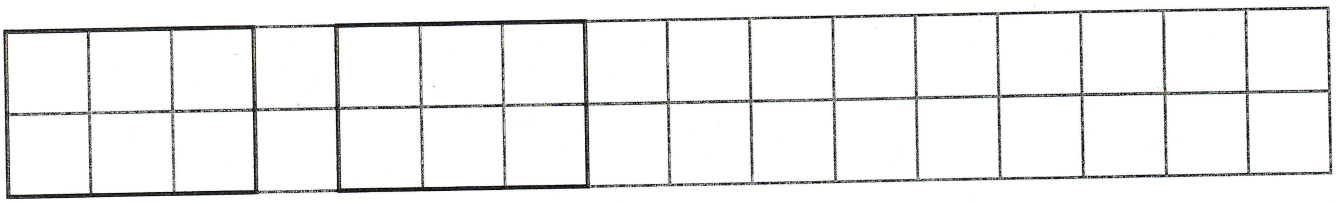

Continue la frise et colorie avec 2 couleurs différentes.