Doc 1 : Qu'est-ce qu'une source d'énergie ?

1. A quoi sert l'énergie ?

a)

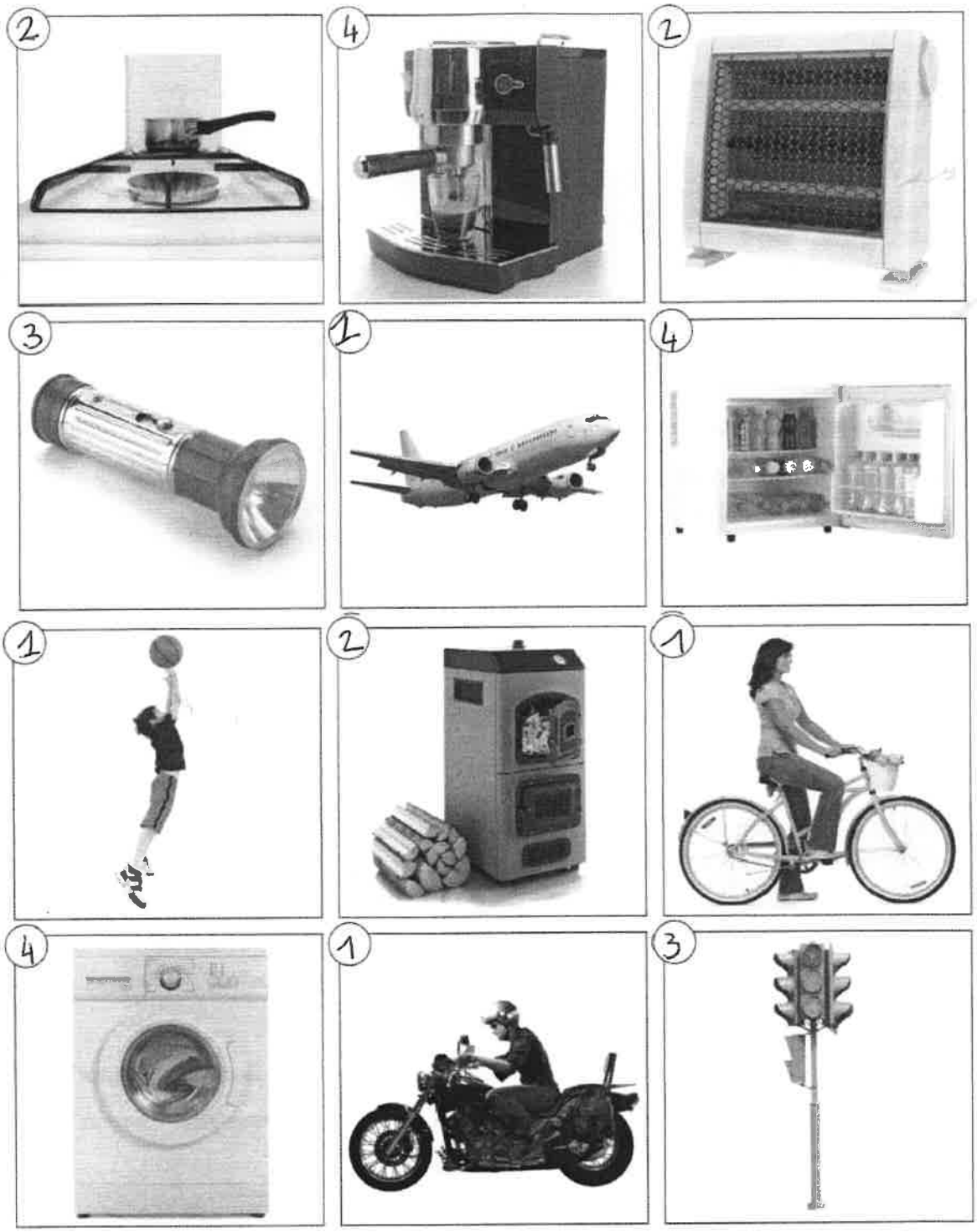

Observe ces photos puis numérote-les selon ce que permet de faire l'énergie utilisée : . 1 - Se déplacer ou déplacer, 2 - Se chauffer ou chauffer, 3- S'éclairer ou éclairer, 4 – faire fonctionner l'appareil

a)

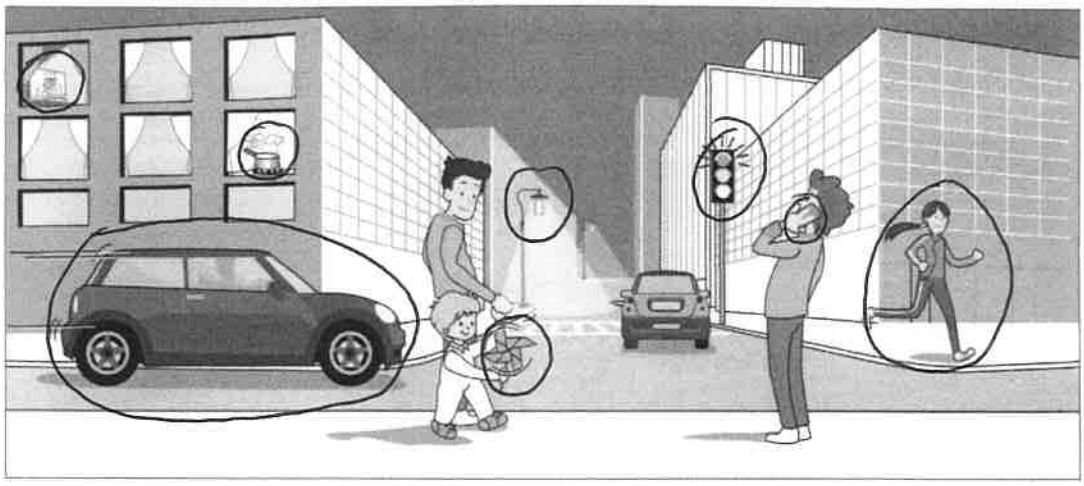

Entoure sur ce dessin les objets ou les situations qui utilisent de l'énergie.

b) Relie chaque objet à son utilisation et à sa source d'énergie

Voiture	Se déplacer	Pétrole
Lampadaire	Chauffer	Vent
Vélo	Éclairer	Électricité
Planche à voile	Fonctionner	Muscles
Ordinateur		Eau
Grille-pain		Gaz
Moulin à eau		Soleil
Gazinière		

a)

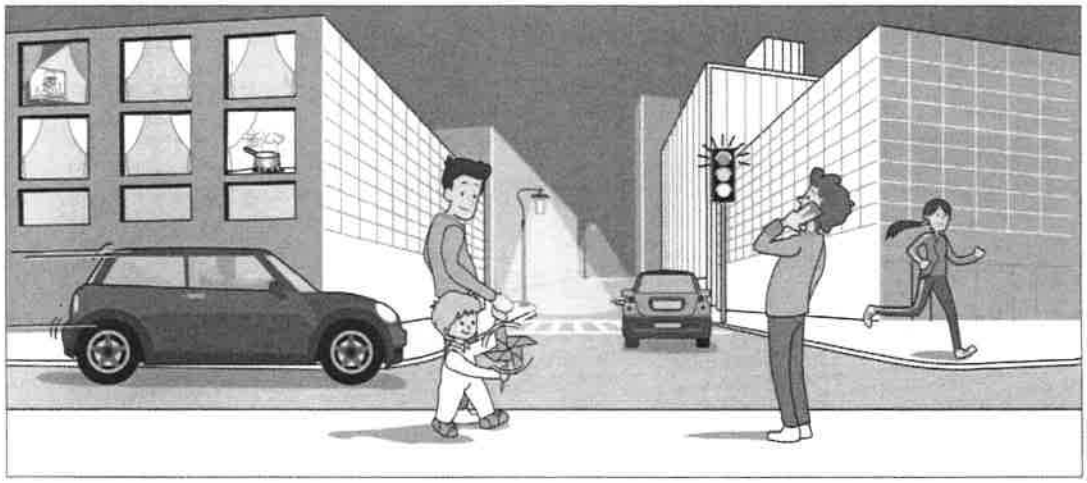

Entoure sur ce dessin les objets ou les situations qui utilisent de l'énergie.

b) Relie chaque objet à son utilisation et à sa source d'énergie

Voiture	Se déplacer	Pétrole
Lampadaire	Chauffer	Vent
Vélo	Éclairer	Électricité
Planche à voile	Fonctionner	Muscles
Ordinateur		Eau
Grille-pain		Gaz
Moulin à eau		Soleil
Gazinière		