Cherchons

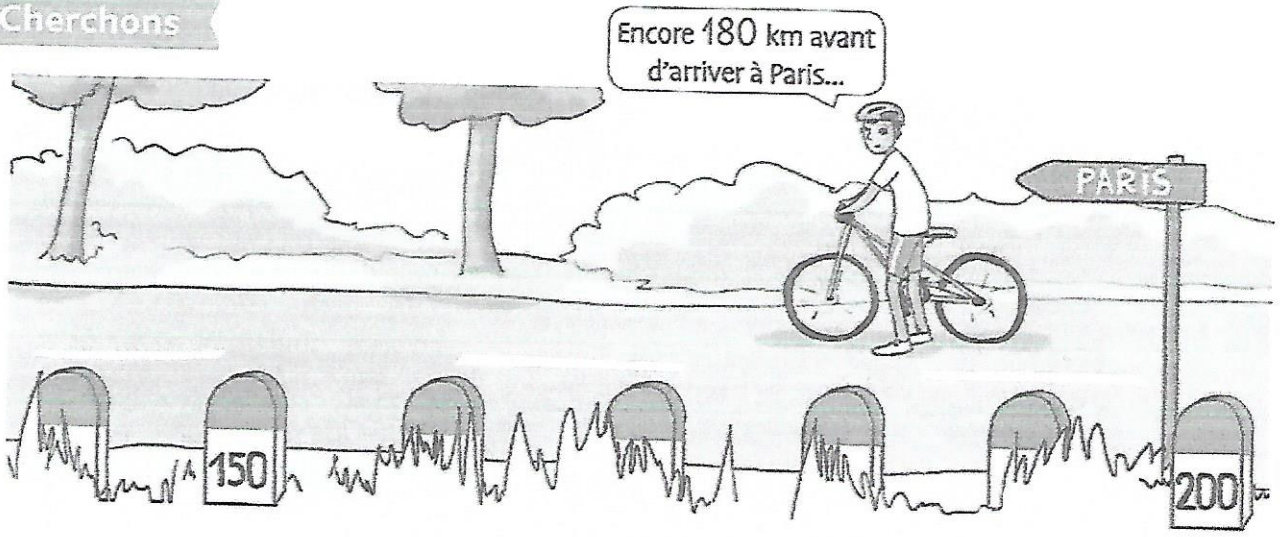

- **Le cycliste a-t-il raison ? Pourquoi ?**

Je retiens

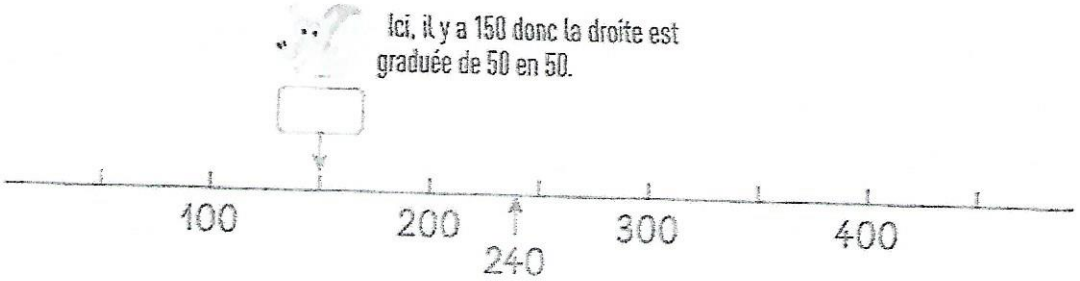

- Pour **placer** des nombres sur une **droite graduée**, je cherche d'abord l'**écart** entre chaque **graduation**.

Ex. : Le nombre 240 est entre 200 et 250. Je le place entre ces deux graduations.

1 **Colorie chaque nombre de la couleur de son emplacement sur la droite numérique.**

a.

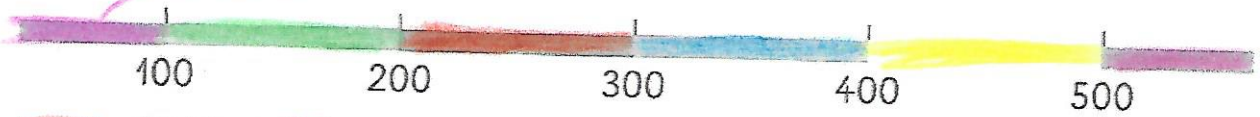

274 532 317 92 302

b.

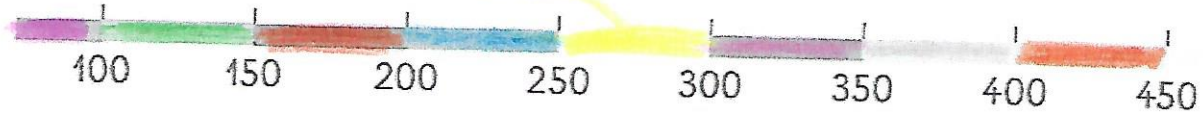

443 370 126 299 109