/20

Evaluation sciences n°1

L'eau

Prénom :

date :

1)

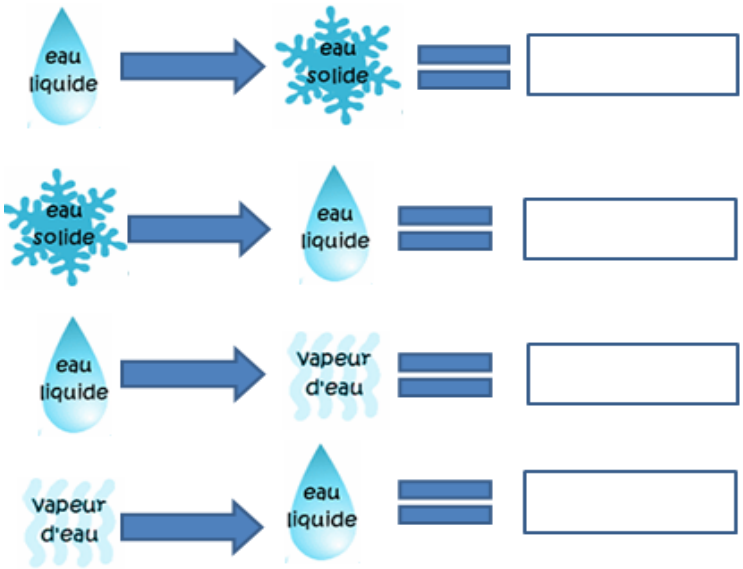

Complète le schéma à l'aide de ces mots : condensation, évaporation, solidification, fusion. (4 points)

2)

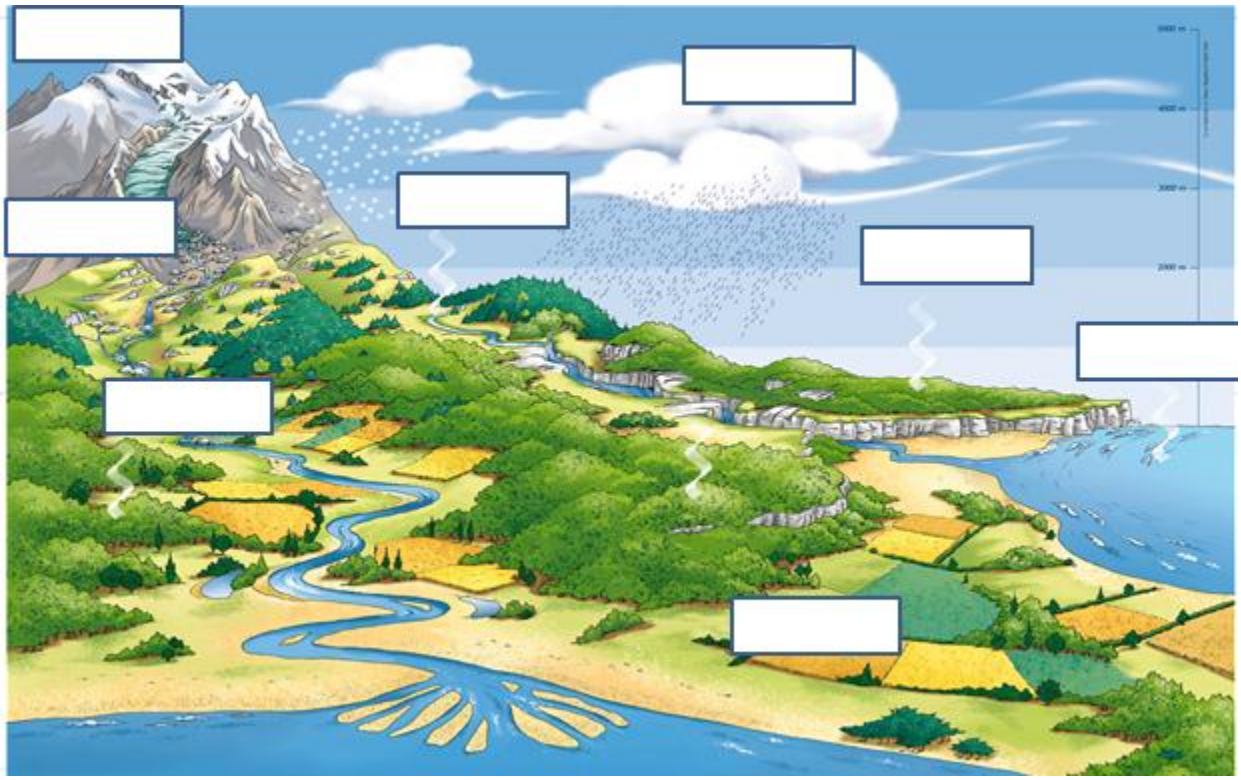

Complète le schéma du cycle de l'eau à l'aide de ces mots : transpiration, évaporation, fusion, ruissellement, précipitations, infiltration, solidification et condensation (8 points)

http://lecartabledeseverine.eklablog.com/

/20

Evaluation sciences n°1

L'eau

Prénom :

date :

3)

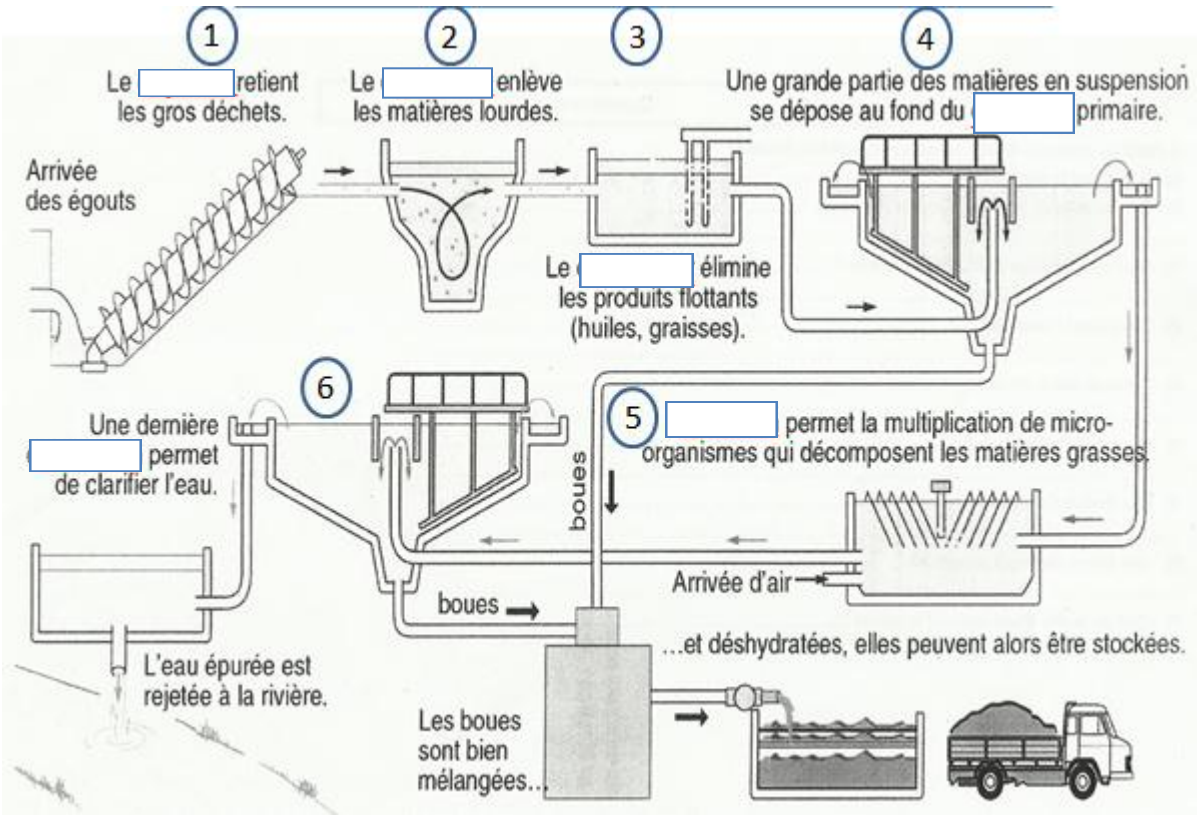

Voici une station d'épuration pour nettoyer l'eau. Replace les mots suivants sur le schéma : dégraisseur, dégrilleur, l'aération, décanteur, dessableur et décantation. (6 points)

http://lecartabledeseverine.eklablog.com/

1. …….. 2. …….. 3. ……..

4. …….. 5. …….. 6. ……..

4)

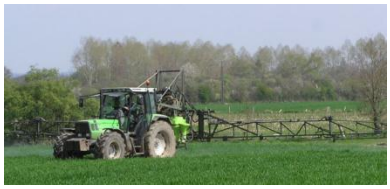

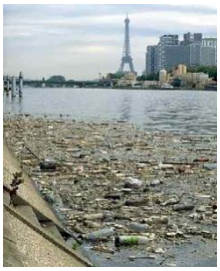

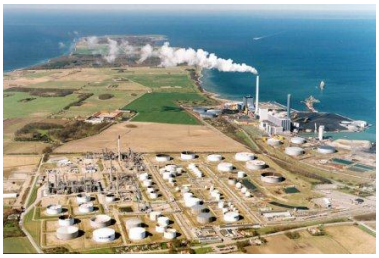

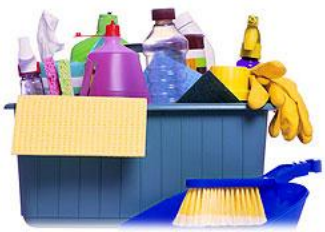

Ecris sous chaque photo quel type de pollution il s'agit : pollution domestique, agricole ou industrielle. (2 points)

---------- ---------- ---------- ----------