1

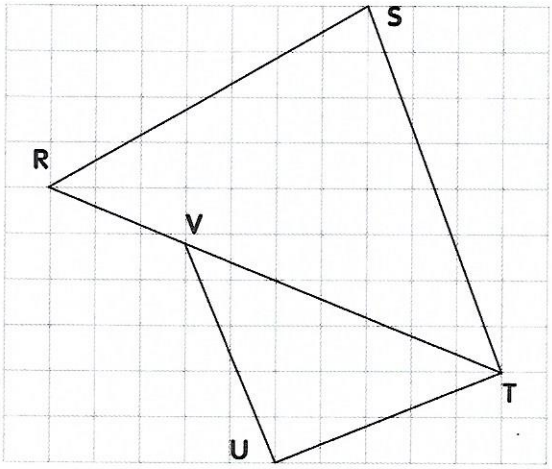

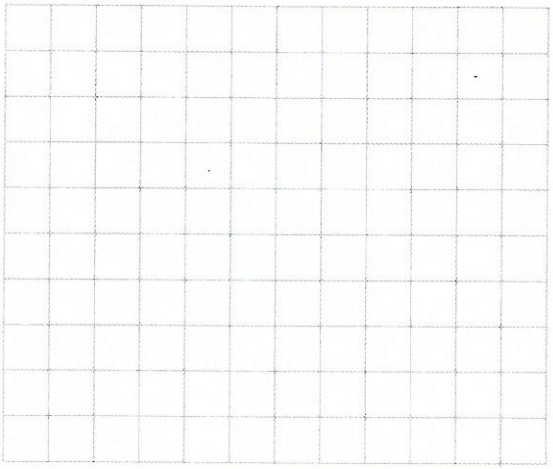

Reproduis les 2 triangles sur le quadrillage. Pour chacun, trace une hauteur de ton choix.

2 Lis les consignes, puis trace.

a.

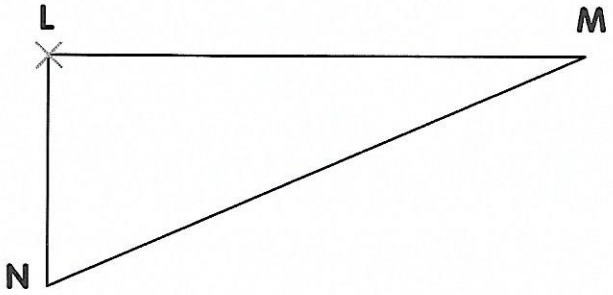

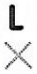

Reproduis ce triangle rectangle à l'identique.

b.

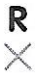

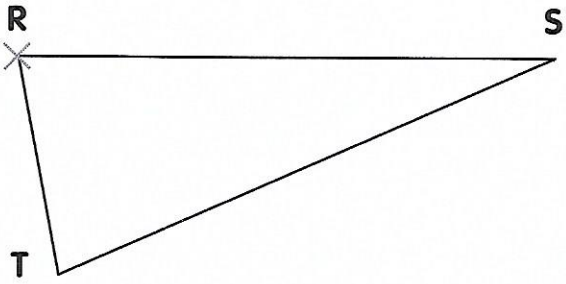

Reproduis ce triangle à l'identique.

c.

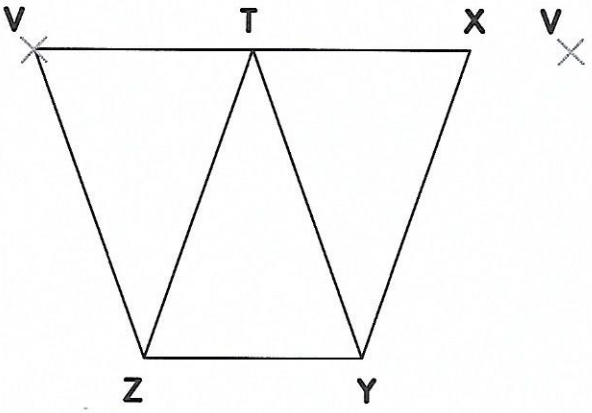

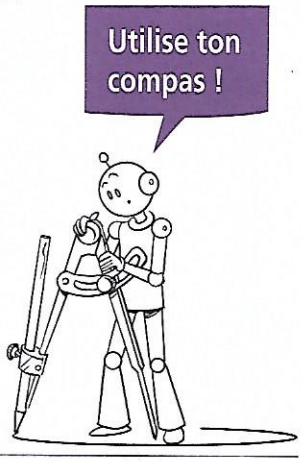

Reproduis ces triangles à l'identique. Trace ensuite les hauteurs issues des sommets Z, T et Y.