1.

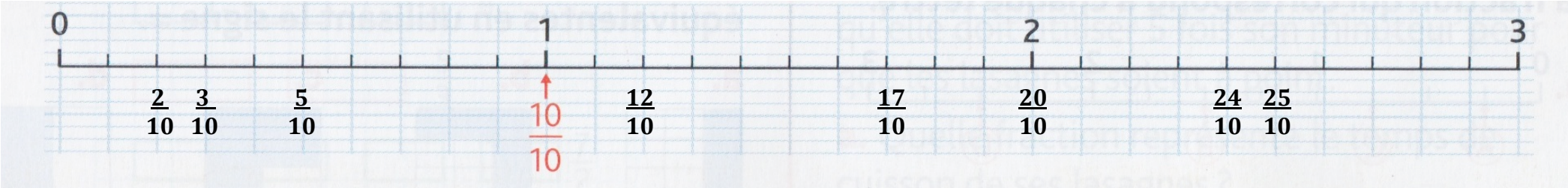

Place les fractions décimales suivantes sur la droite.

$\frac{5}{10}$ $\frac{17}{10}$ $\frac{20}{10}$ $\frac{24}{10}$ $\frac{12}{10}$ $\frac{3}{10}$ $\frac{2}{10}$ $\frac{25}{10}$

2.

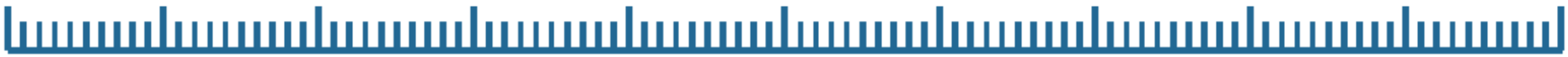

Place les fractions décimales suivantes (en centièmes) sur la droite. $\frac{8}{100}$ $\frac{15}{100}$ $\frac{26}{100}$ $\frac{34}{100}$ $\frac{50}{100}$ $\frac{72}{100}$ $\frac{89}{100}$

0 $\frac{10}{100}$ 1

$\frac{8}{100}$ $\frac{15}{100}$ $\frac{26}{100}$ $\frac{34}{100}$ $\frac{50}{100}$ $\frac{72}{100}$ $\frac{89}{100}$