1

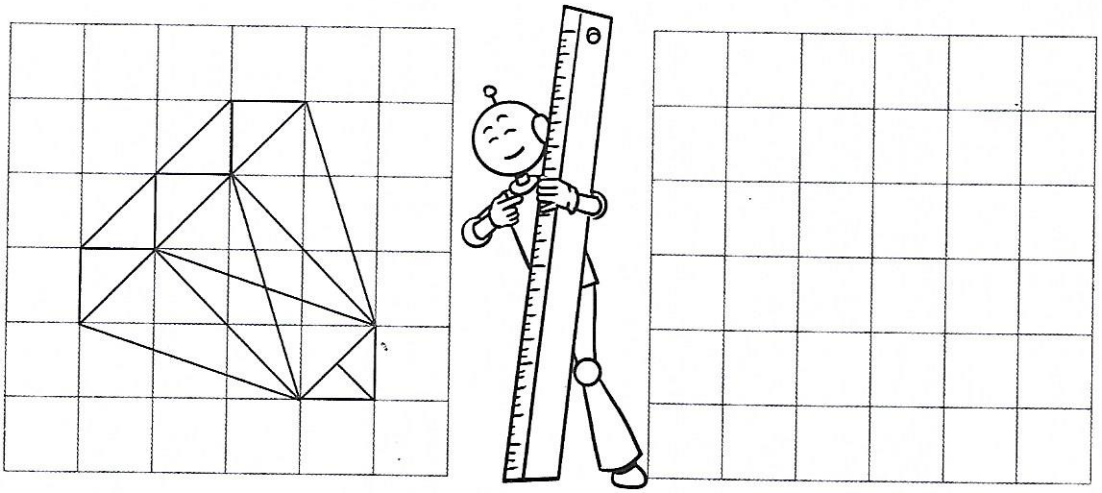

Reproduis la figure suivante.

2 Lis les consignes, puis trace.

b) L'écartement du compas doit être plus petit ou plus grand que EF.

a.

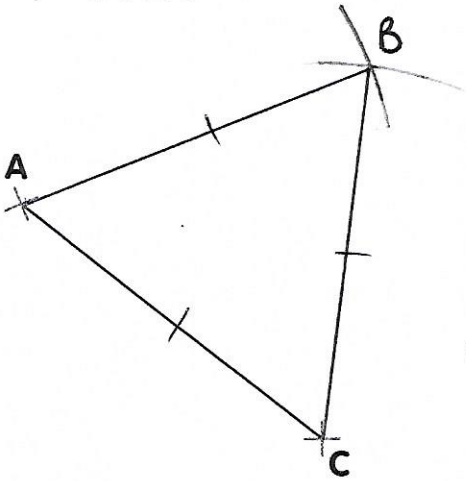

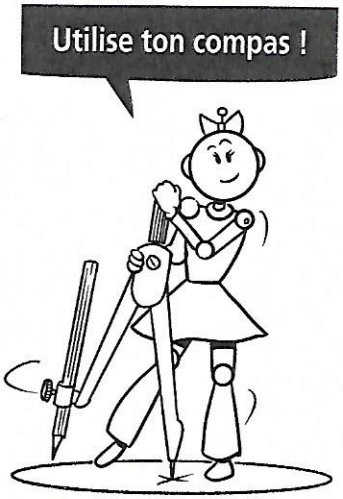

Trace un triangle équilatéral ABC.

b.

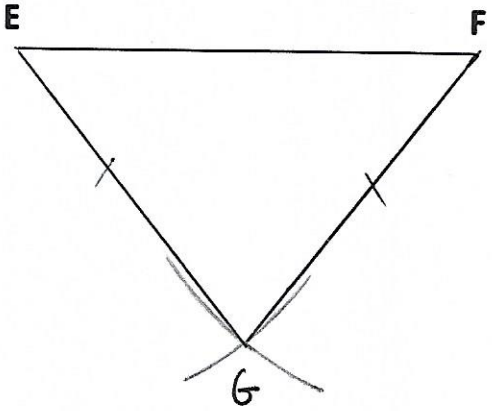

Trace un triangle isocèle EFG.

c.

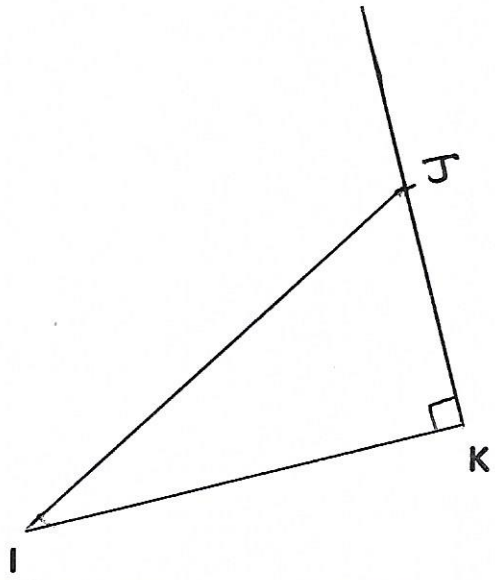

Trace un triangle IJK, rectangle en K.

d.

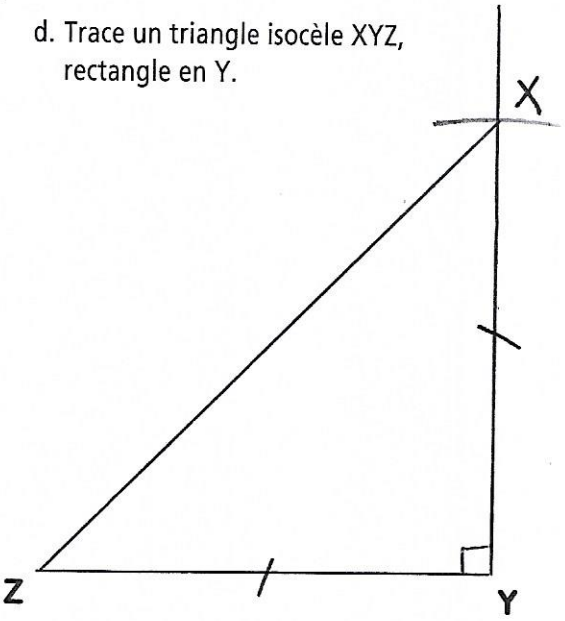

Trace un triangle isocèle XYZ, rectangle en Y.