1

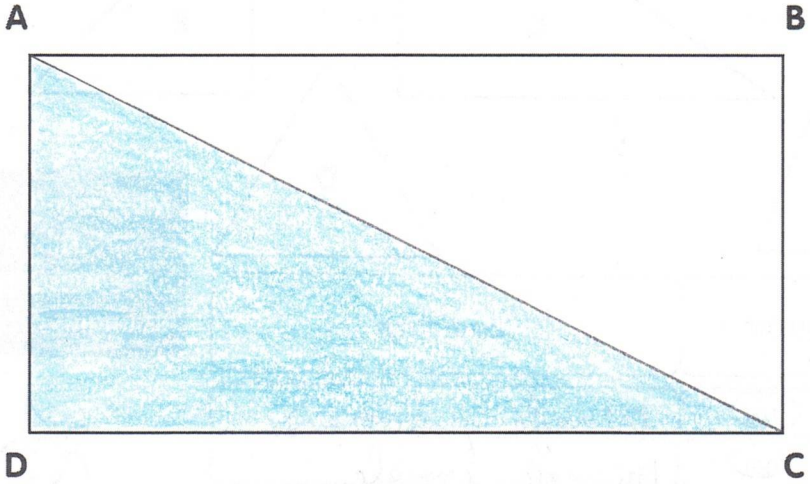

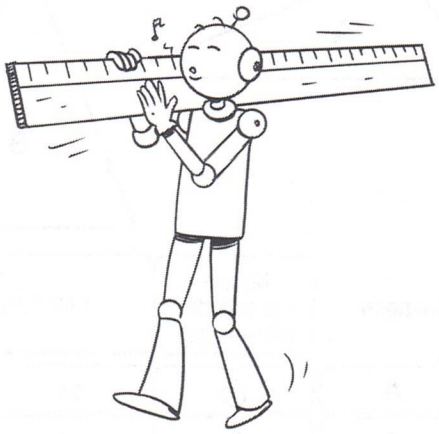

Trace le segment [AC]. Colorie le triangle ACD en bleu.

Quelle est la nature de ce triangle ? .....

2

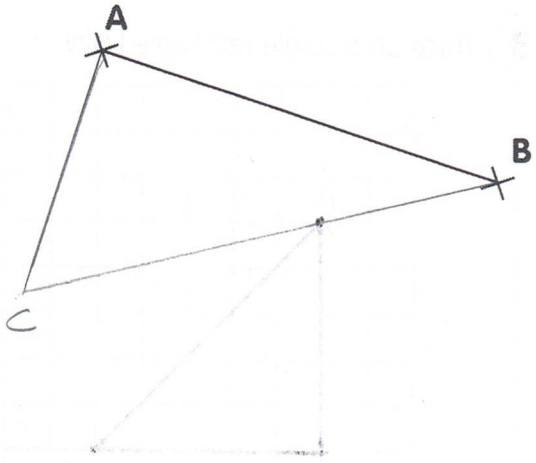

Complète ce triangle ABC de façon à ce qu'il soit rectangle au point A.

3

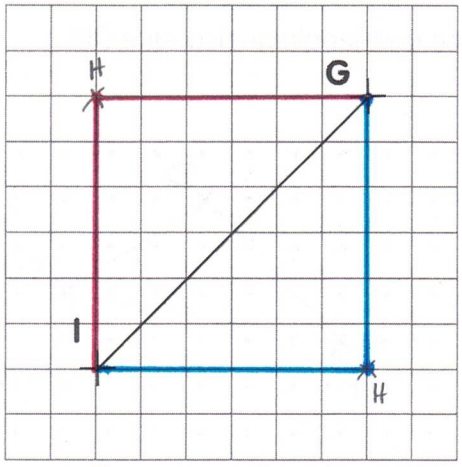

Place un point H tel que le triangle GHI soit rectangle en H. Trace ce triangle.

→ 2 possibilités ici.

4

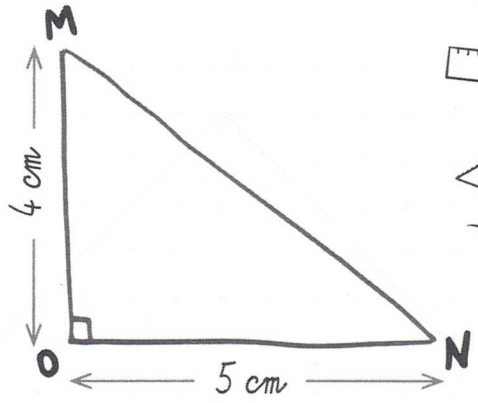

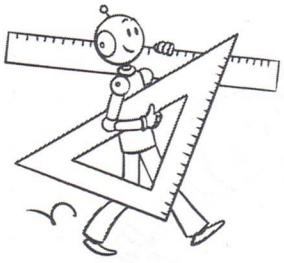

Trace à la règle et à l'équerre ce triangle réalisé à main levée.