1

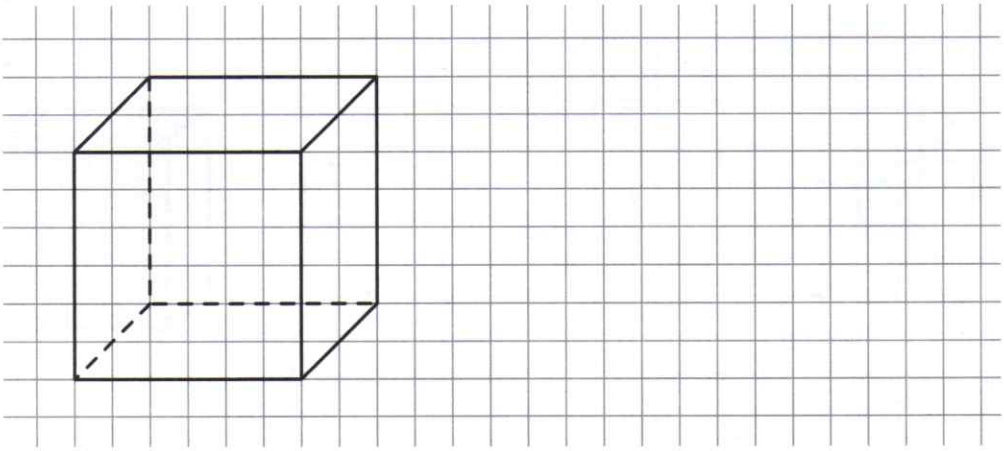

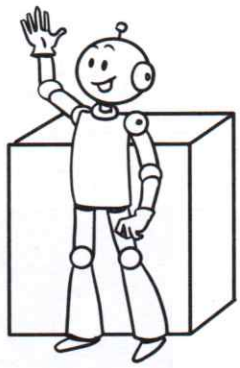

Reproduis la représentation de ce cube.

2

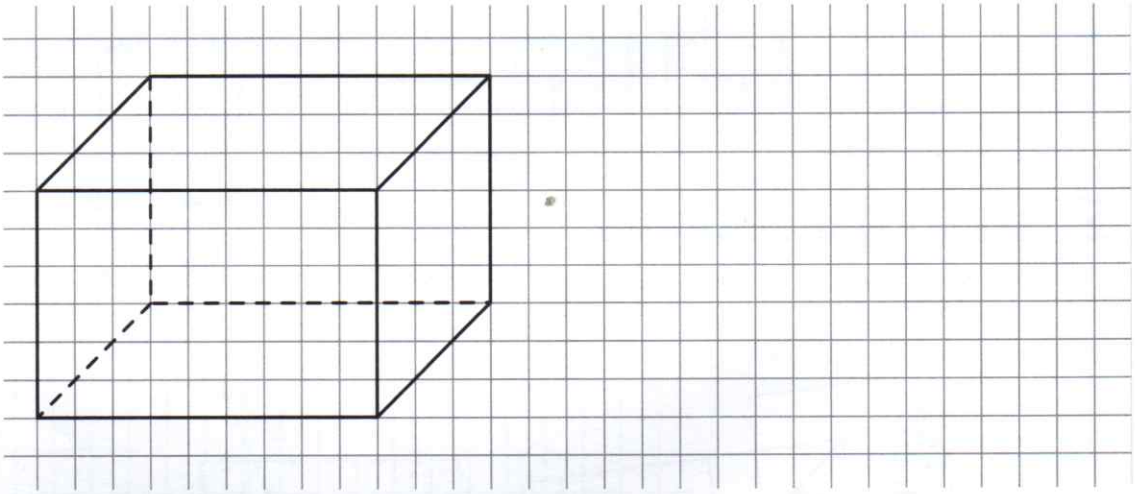

Reproduis la représentation de ce pavé droit.

3

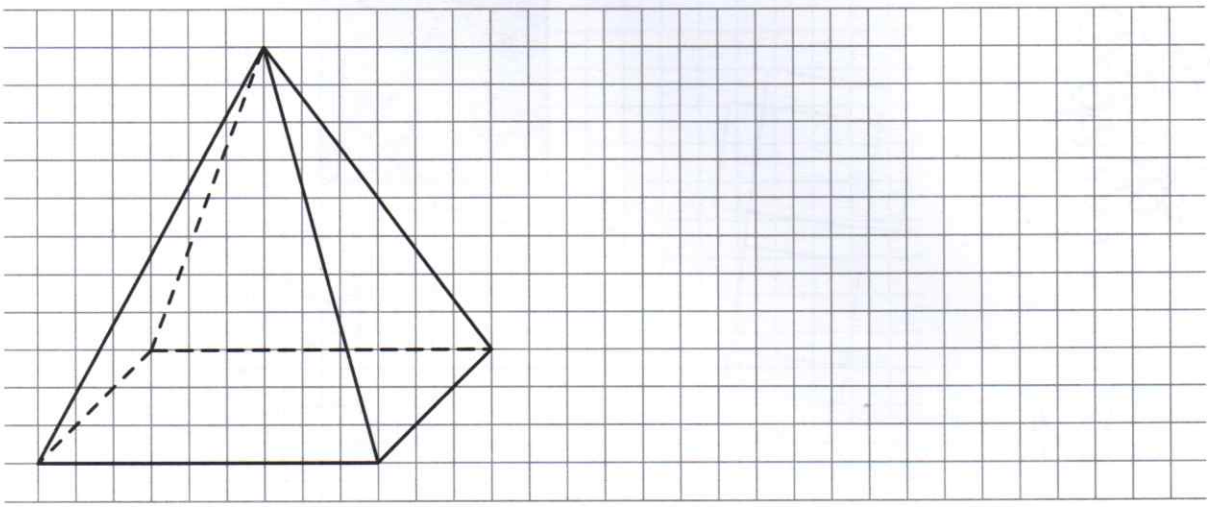

Reproduis la représentation de cette pyramide.