❶ Complète la légende.

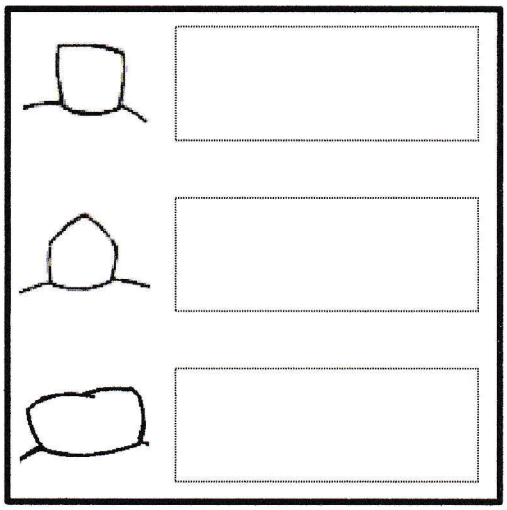

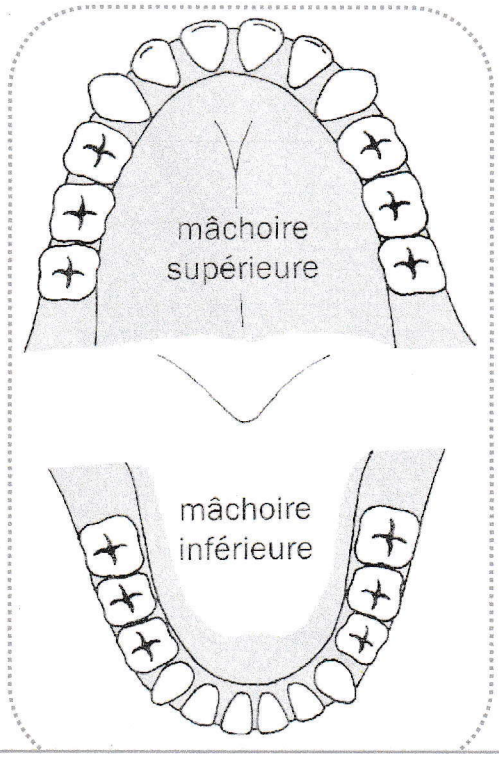

Puis colorie les dents sur le schéma selon cette légende.

Dentition de l'enfant à 7 ans

❷ Complète avec le nombre de dents de chaque sorte.

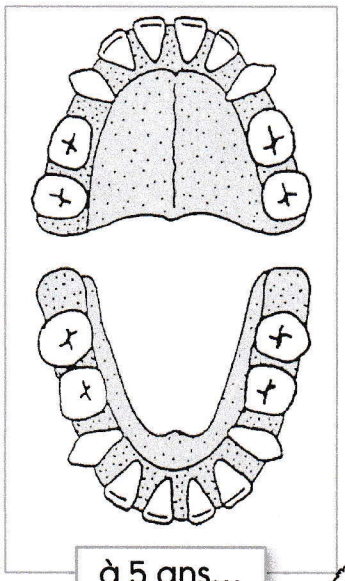

à 5 ans...

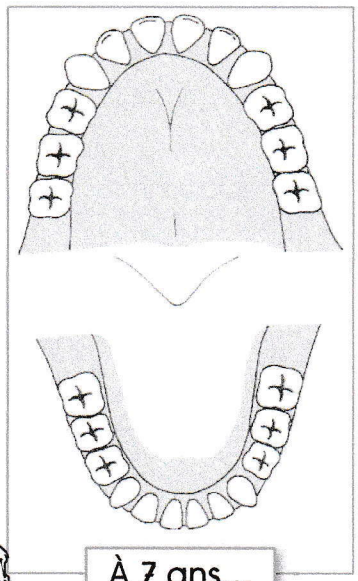

À 7 ans...

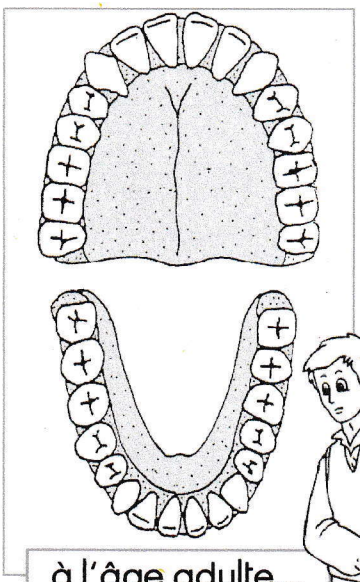

à l'âge adulte...

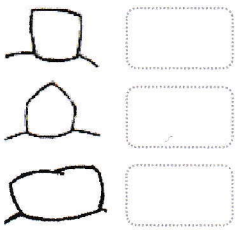

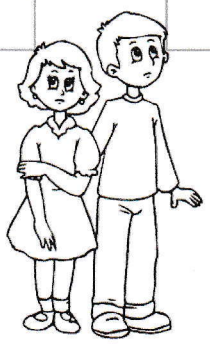

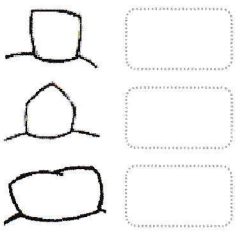

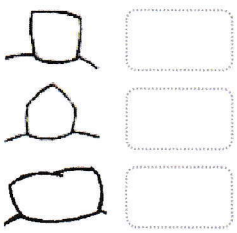

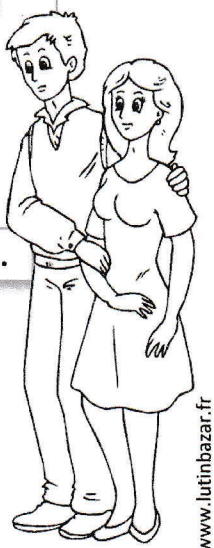

www.lutinbazar.fr