CM1

Les aires et les fractions

Les aires

1

1

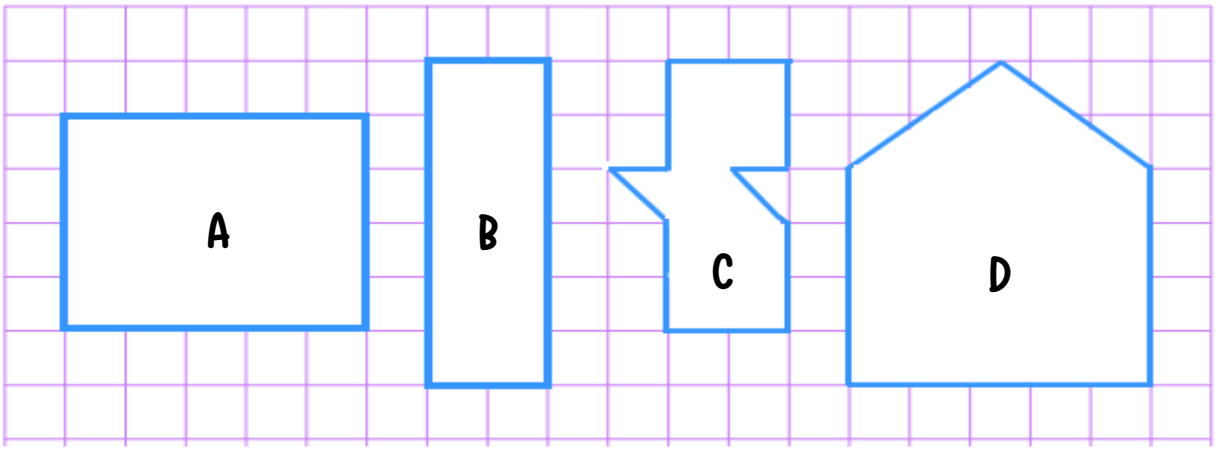

Range ces aires dans l'ordre croissant : ____ < ____ < ____ < ____

2

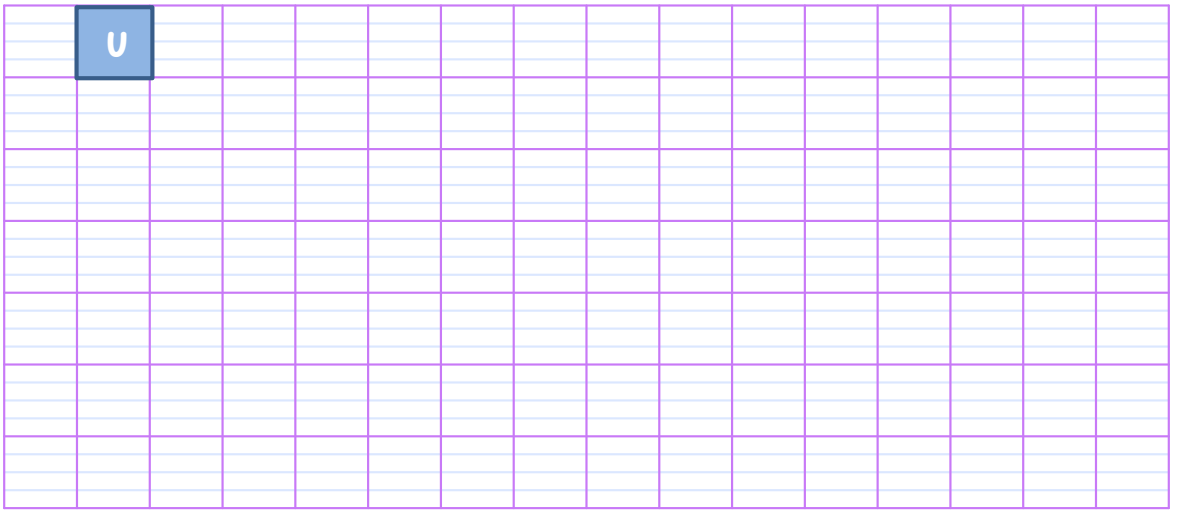

Le carreau d'une feuille de ton cahier est l'unité d'aire u.
Dessine 2 figures ayant pour aire 16 u.

3

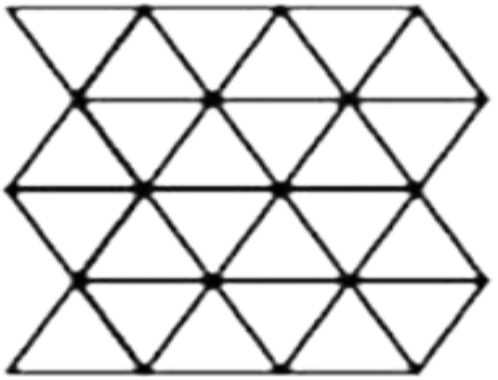

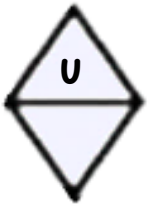

Indique l'aire de ce pavage en utilisant l'unité u

Réponse :