Date :

1

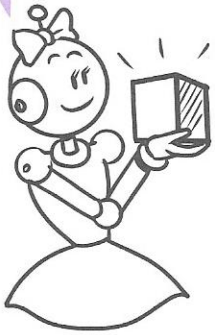

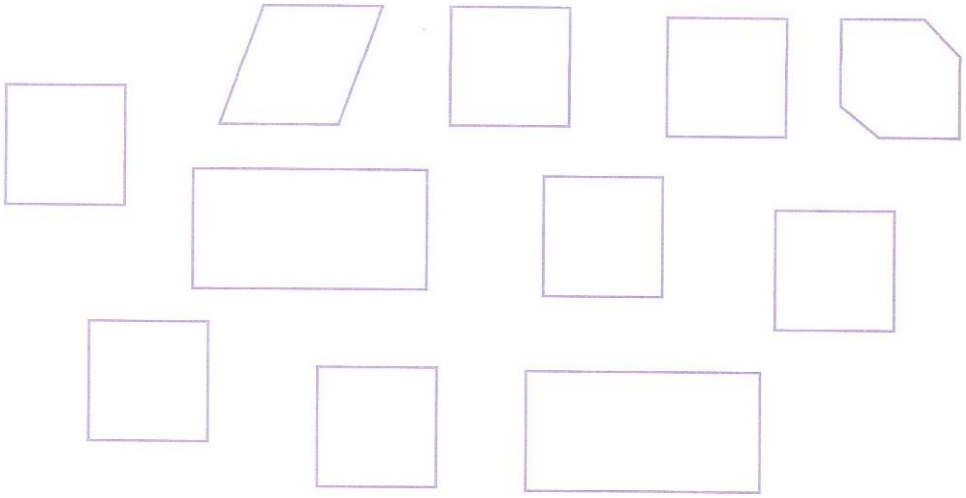

Colorie les figures correspondant aux faces d'un cube.

Souviens-toi bien du nombre et de la forme des faces d'un cube !

2

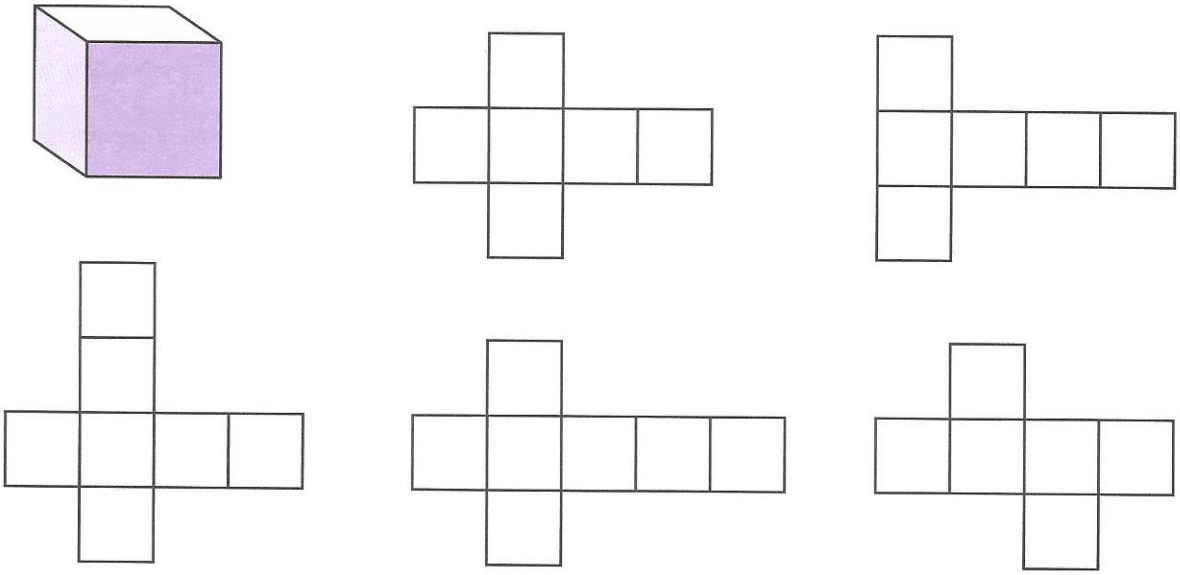

Colorie les patrons de ce cube.

3

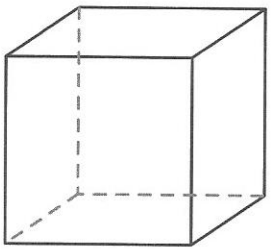

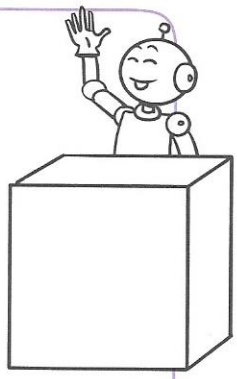

Décris ce polyèdre en parlant du nombre de faces, d'arêtes et de sommets.
Décris aussi la forme de ses faces.

J'ai .....

J'ai .....

J'ai .....

Toutes mes faces sont .....

Je suis .....

1

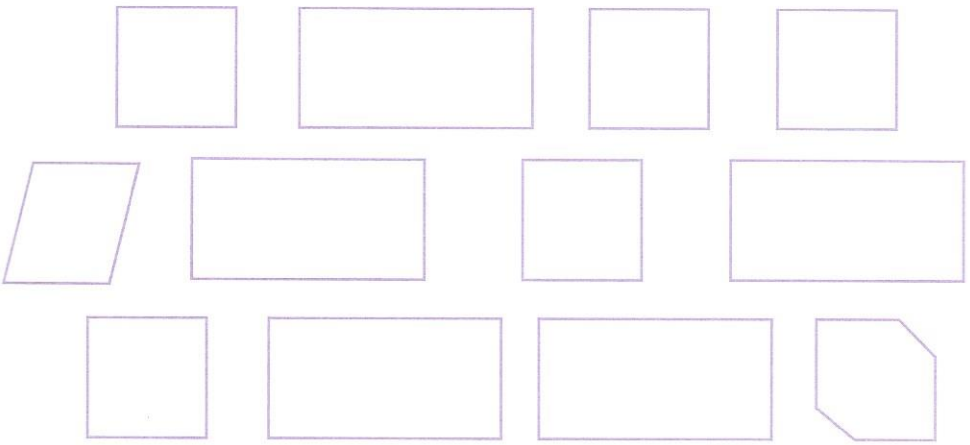

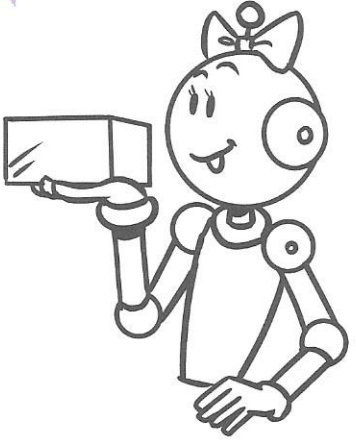

Colorie les figures correspondant aux faces d'un pavé droit.

Compte bien le nombre de faces que tu colories !

2

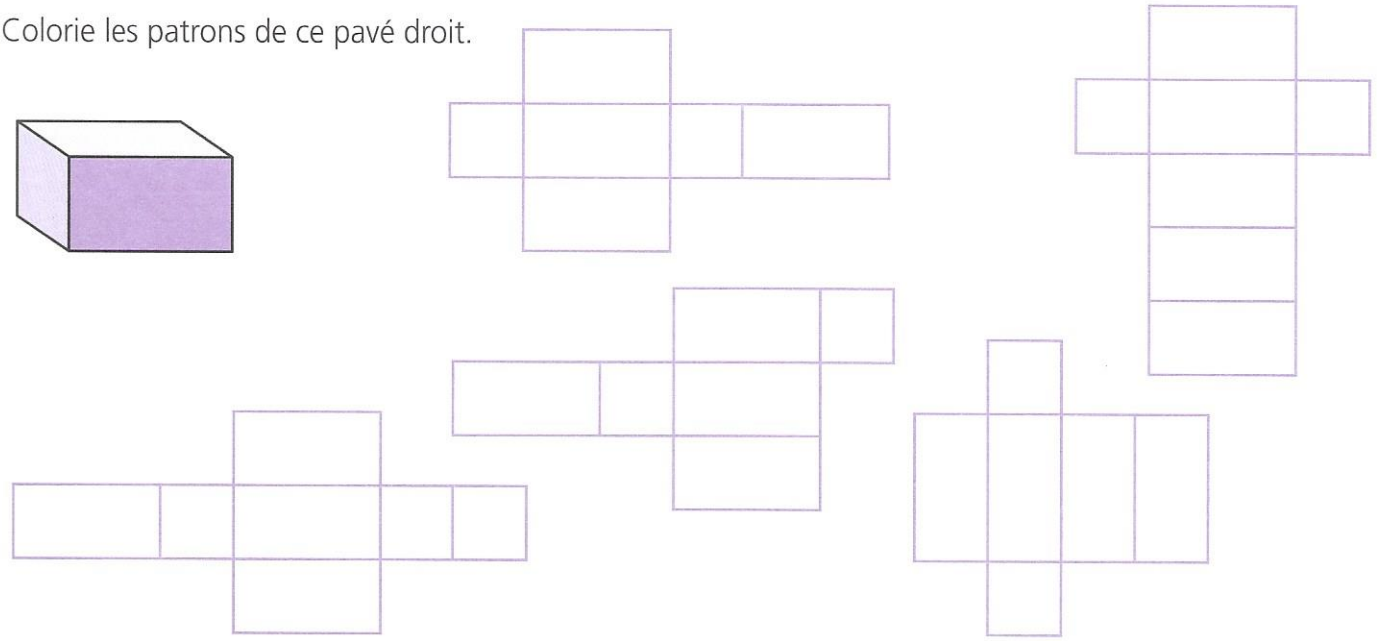

Colorie les patrons de ce pavé droit.

3

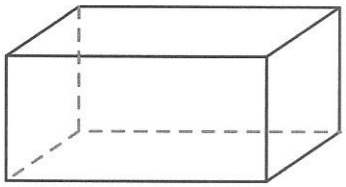

Décris ce polyèdre en parlant du nombre de faces, d'arêtes et de sommets.
Décris aussi la forme de ses faces.

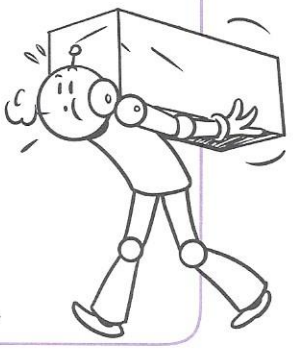

J'ai .....

J'ai .....

J'ai .....

Mes faces sont .....

et .....

Je suis .....