1

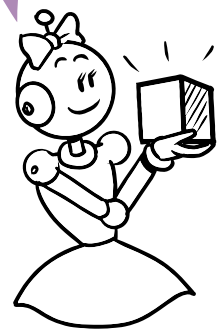

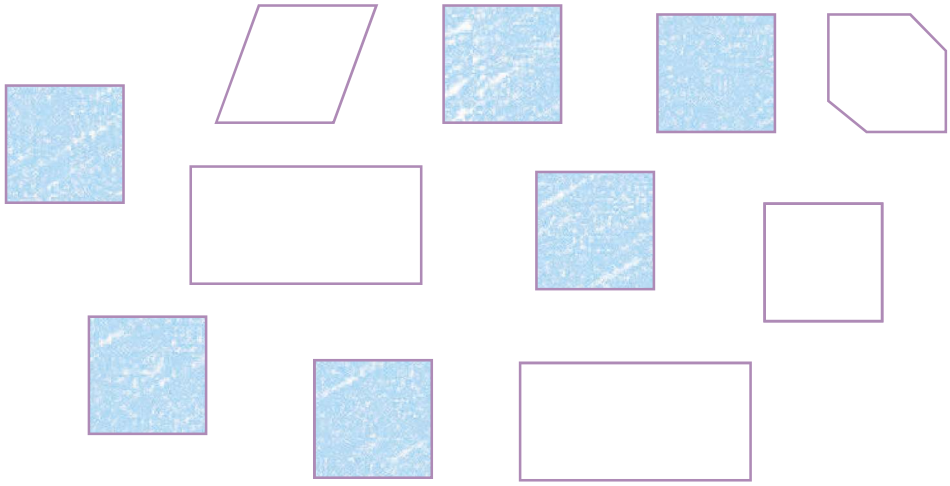

Colorie les figures correspondant aux faces d'un cube.

Souviens-toi bien du nombre et de la forme des faces d'un cube !

2

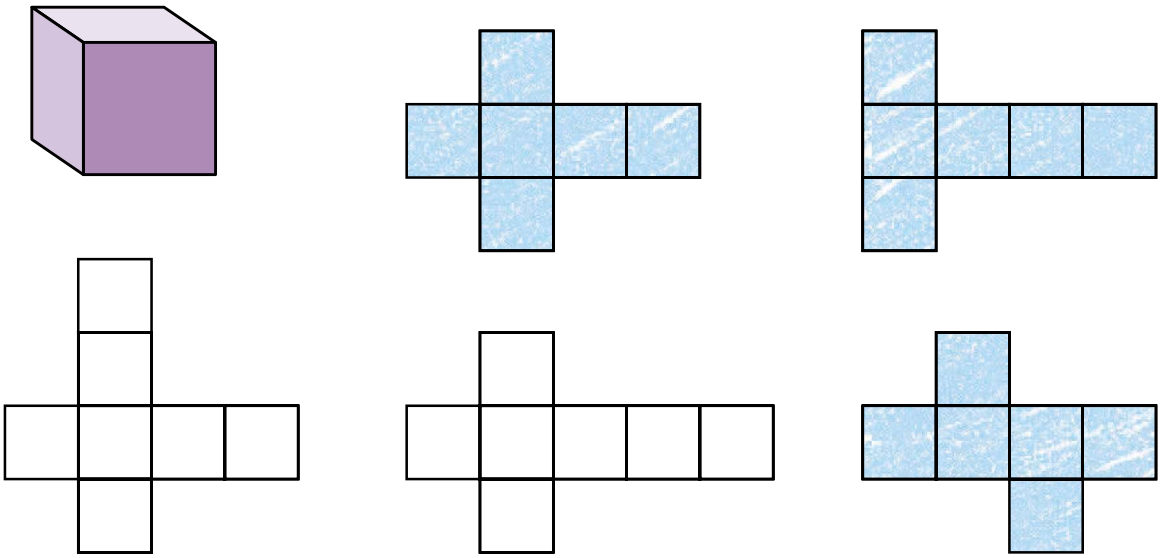

Colorie les patrons de ce cube.

3

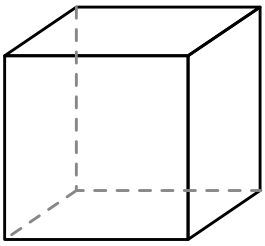

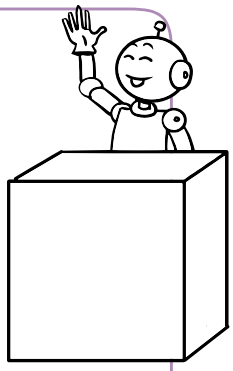

Décris ce polyèdre en parlant du nombre de faces, d'arêtes et de sommets.
Décris aussi la forme de ses faces.

J'ai 6 faces

J'ai 12 arêtes

J'ai 8 sommets

Toutes mes faces sont carrées

Je suis un cube

BDG – GÉOMÉTRIE – CM1 – Utilisation autorisée pour Marion Bernard – Éditions Jocatop © –

1

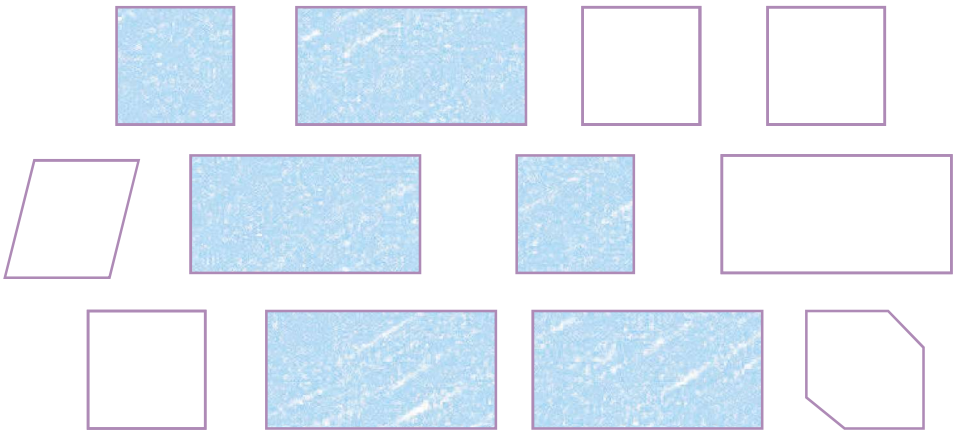

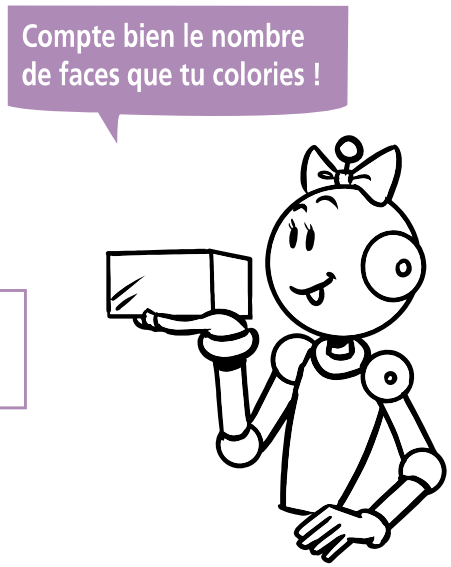

Colorie les figures correspondant aux faces d'un pavé droit.

2

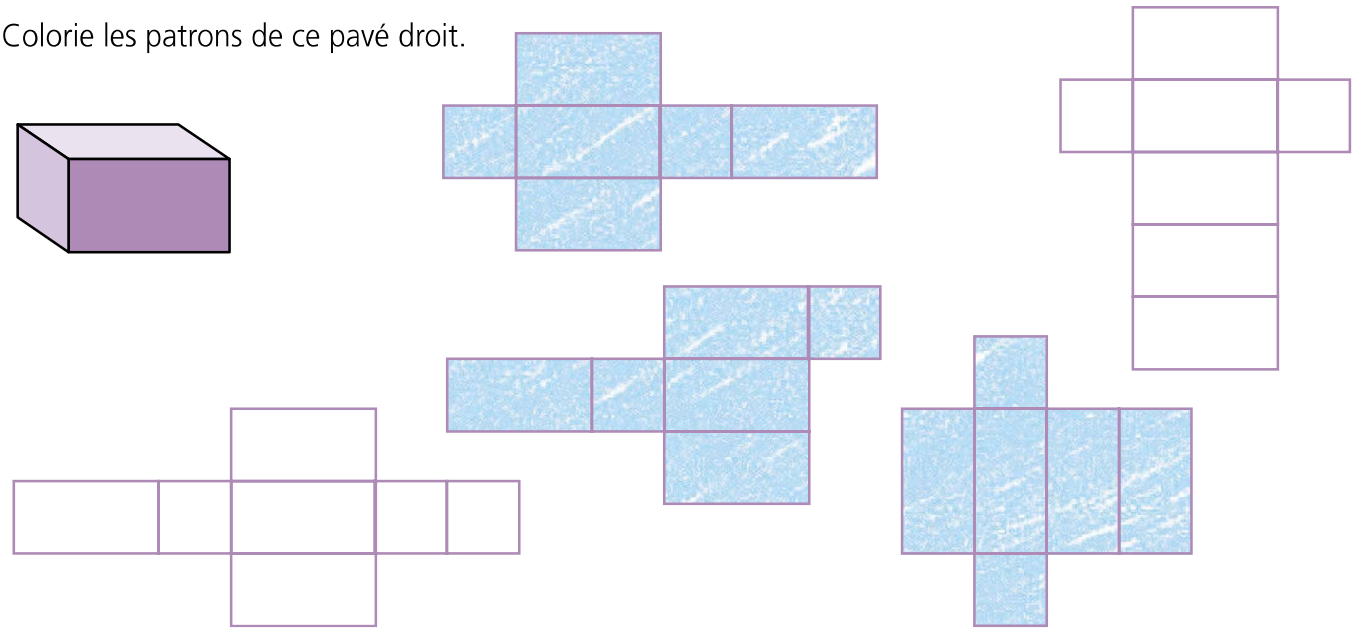

Colorie les patrons de ce pavé droit.

3

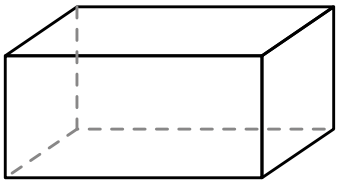

Décris ce polyèdre en parlant du nombre de faces, d'arêtes et de sommets.
Décris aussi la forme de ses faces.

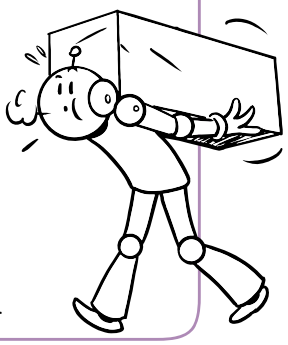

J'ai 6 faces

J'ai 12 arêtes

J'ai 8 sommets

Mes faces sont rectangulaires
et carrées

Je suis un pavé droit

BDG – GÉOMÉTRIE – CM1 – Utilisation autorisée pour Marion Bernard – Éditions Jocatop © – Utilisation interdite