Le jeu du banquier

Approcher les quantités et les nombres

COMPÉTENCE
Associer le nom des nombres connus avec leur écriture chiffrée.

DATE

1 **Lis** les nombres et **dessine** le nombre de points indiqué sur chaque coccinelle.

6

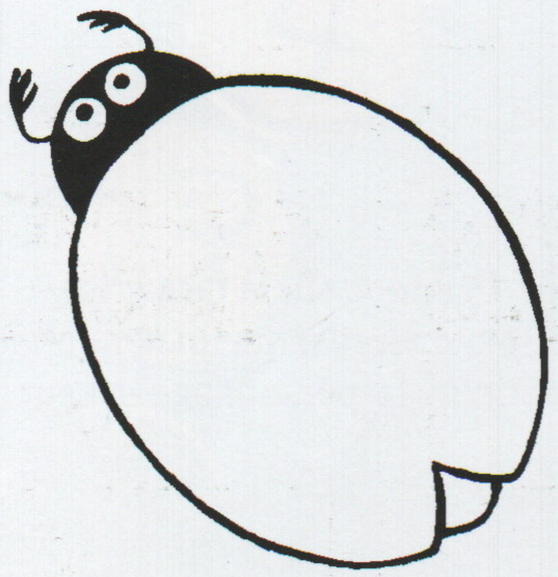

8

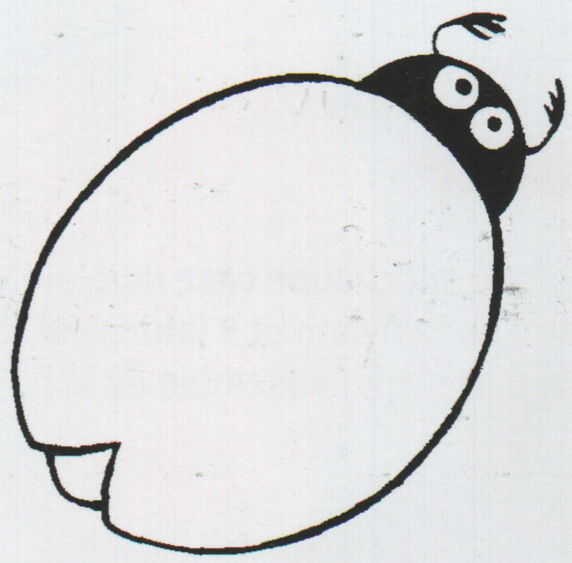

7

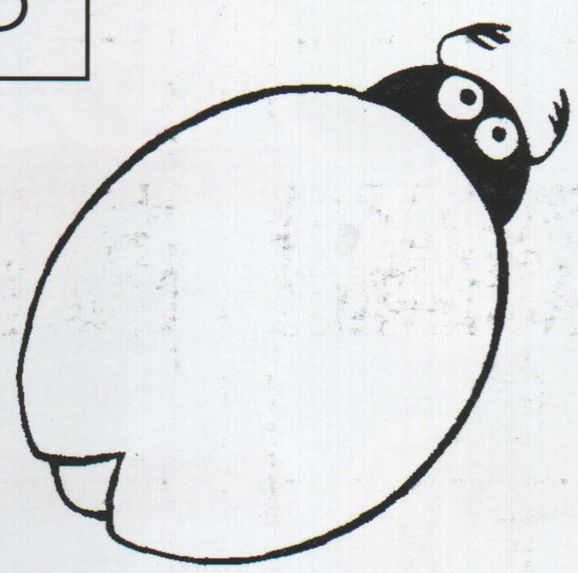

2

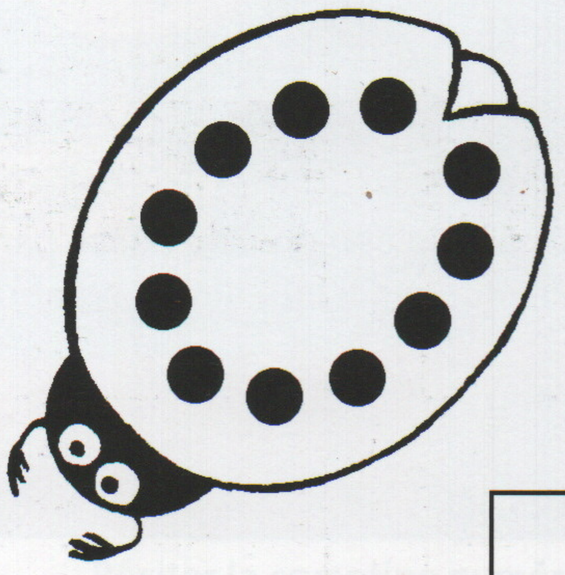

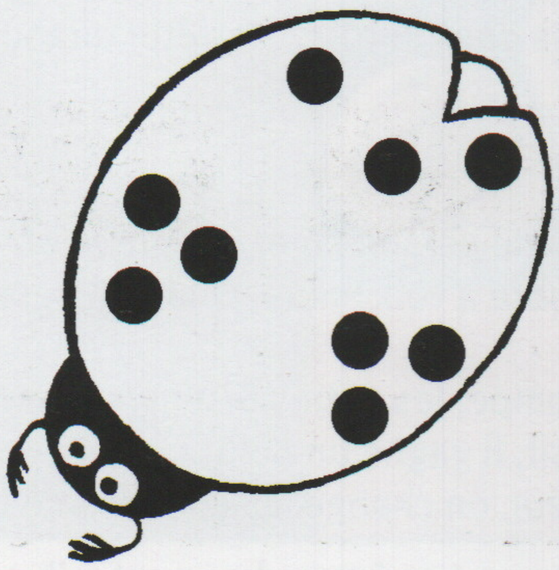

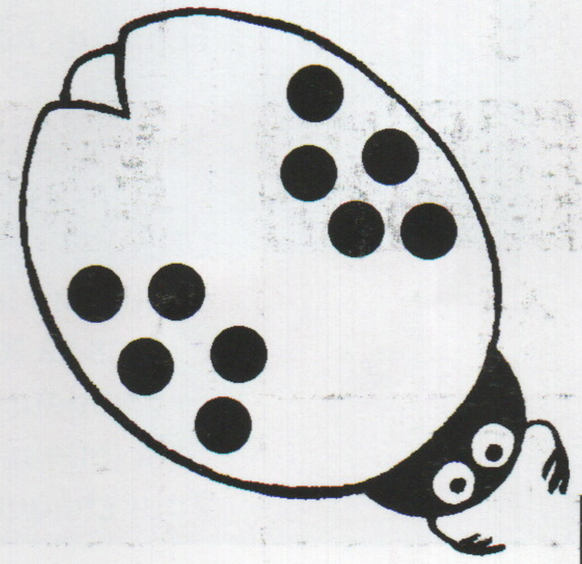

Écris le nombre de points de chaque coccinelle.

3

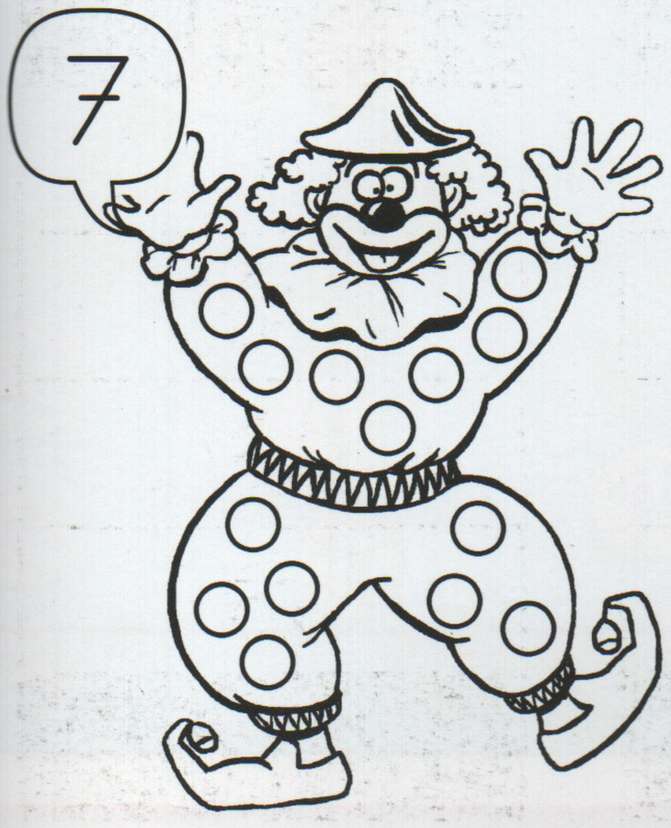

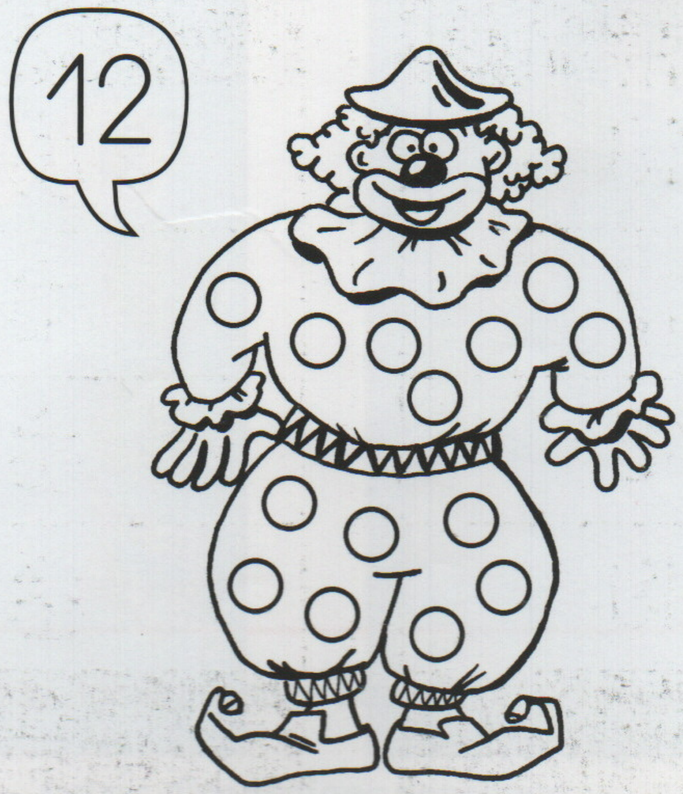

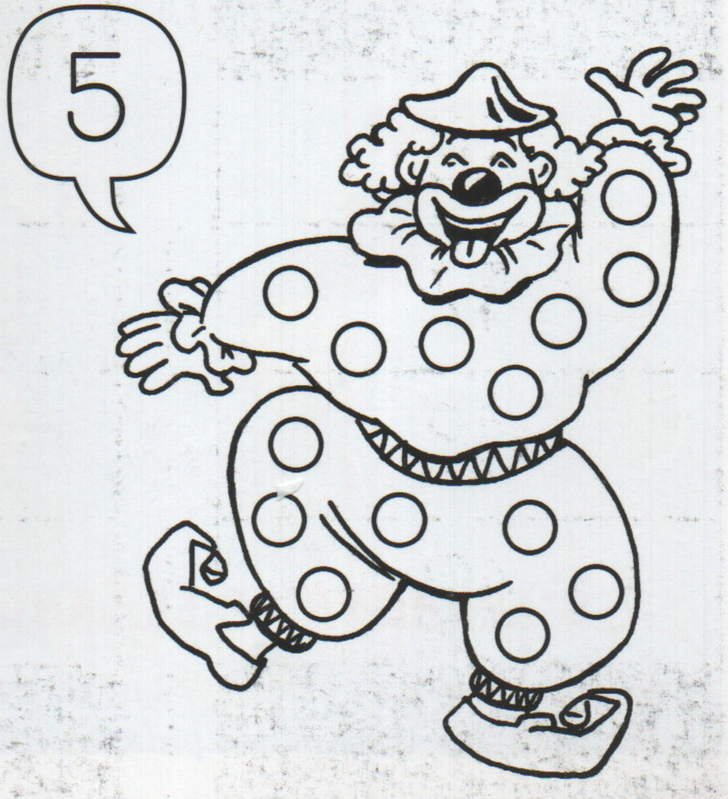

Colorie le nombre de ronds demandé par le clown.