• Les mers - Les côtes

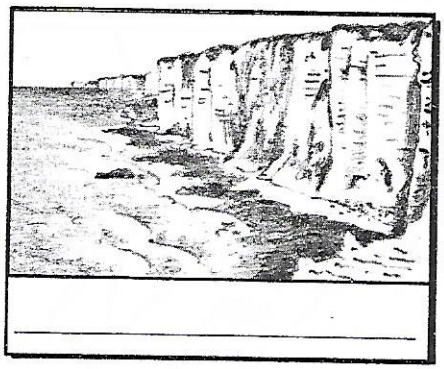

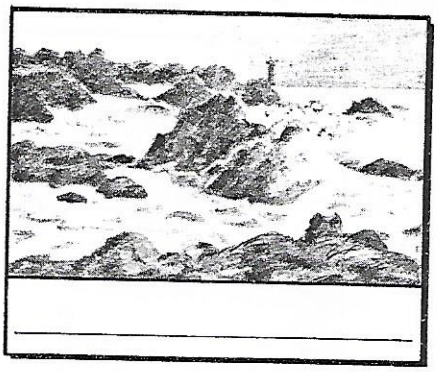

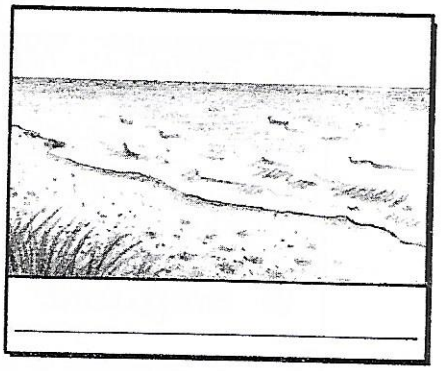

1. Reconnais : une côte rocheuse - une côte sableuse - une côte à falaises.

2.

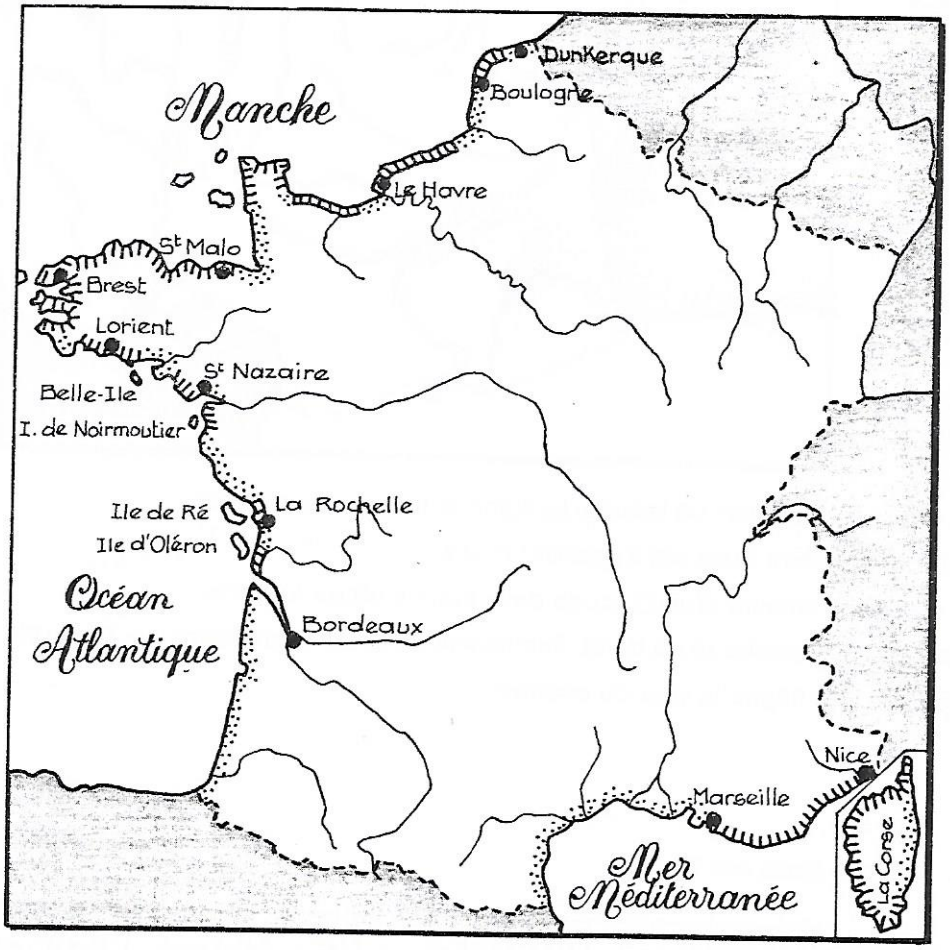

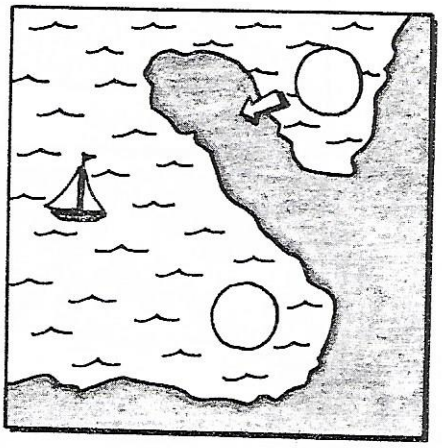

Ecris ces mots dans les cases qui conviennent.

3. Reconnais :
1 un cap
2 un golfe
Ecris ces numéros dans des O.

Légende

côte sableuse

falaises

côte rocheuse

4. D'après la légende, repère sur la carte des côtes sableuses, des côtes à falaises, des côtes rocheuses.

5. Colorie les côtes sableuses en jaune, à falaises en bleu, rocheuses en marron.

6. Cite deux îles de l'océan Atlantique : .....

..... et une île de la Méditerranée : .....